新课标第一网
www.xkb1.com

第三单元　　10以内的加减法

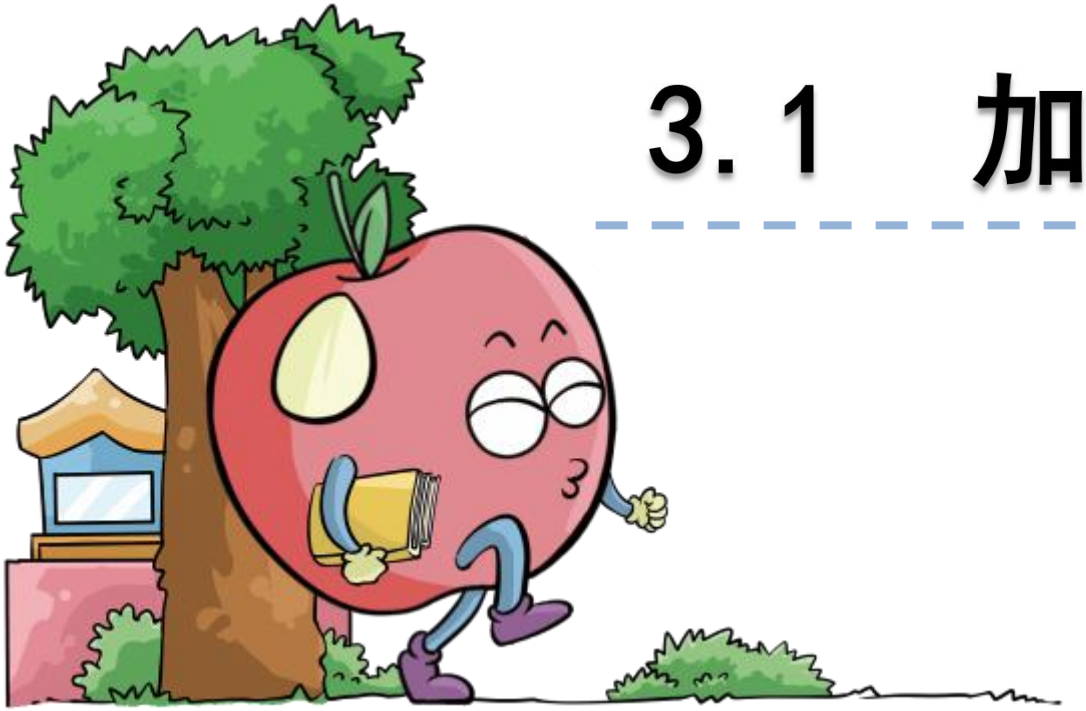

3.1　加法的意义

www.xkb1.com

新课标第一网
www.xkbl.com

学习目标

1. 能初步理解加法的含义，知道把两个数合起来用加法计算。

2. 初步学会从实际情境中提出问题，感受数学与生活的联系。

3. 积极参与学习活动，培养学习数学的兴趣和探索的欲望。

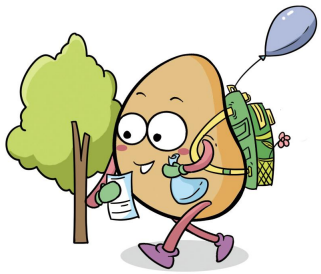

新课标第一网
www.xkb1.com

复习导入

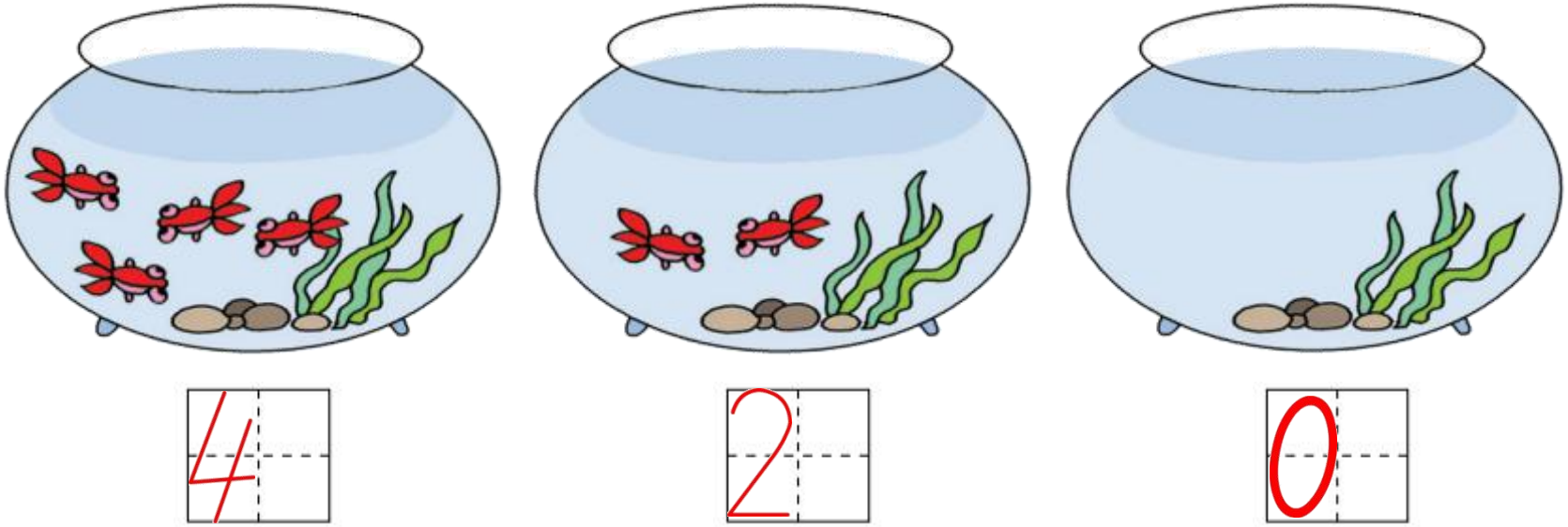

数一数，写一些。

www.xkb1.com

新课标第一网
www.xkbl.com

情景导入

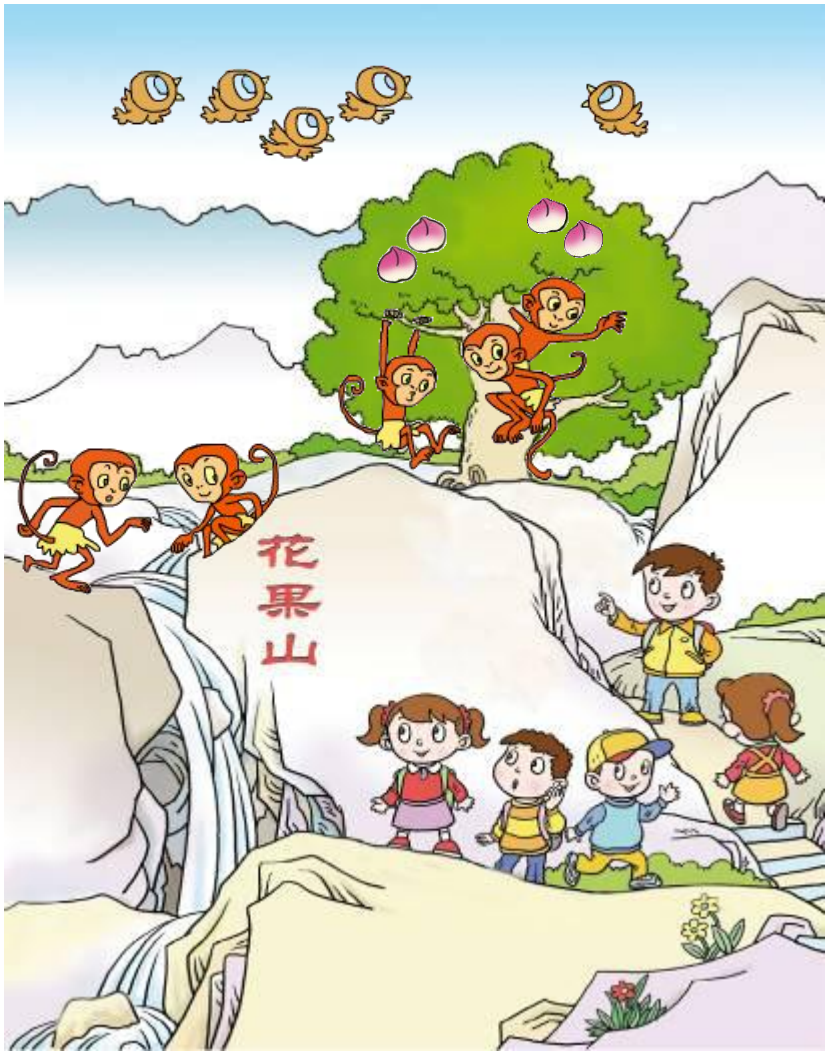

从图中你知道了哪些数学信息？

根据这些信息，你能提出什么数学问题？

新课标第一网
www.xkb1.com

探索新知

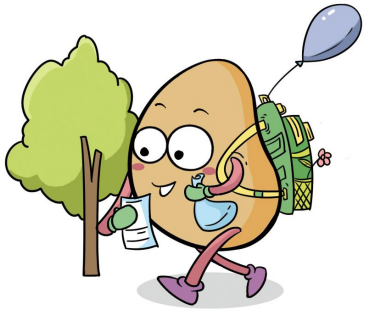

左边飞来4只 ，

右边飞来1只 。

一共有几只 ？

树上有3只

石头上有2只 。

一共有几只 ？

左边有2个 ，

右边有2个 。

一共有几个 ？

www.xkb1.com

新课标第一网
www.xkbl.com

探索新知

一共有几只 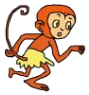 ？

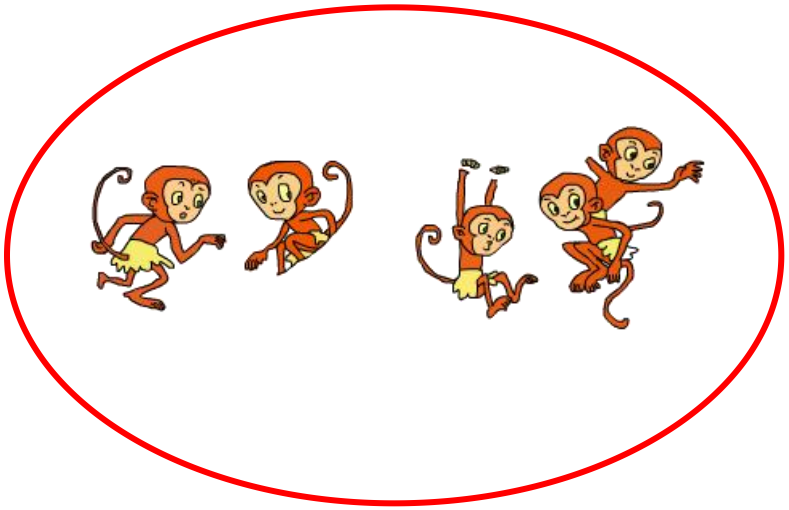

一共有几只 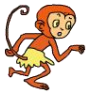 ，什么意思？

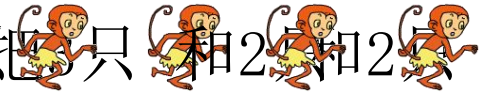

就是把3只和2只和2只合起来。

一共是几只

新课标第一网
www.xkb1.com

探索新知

一共有几只 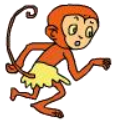 ？

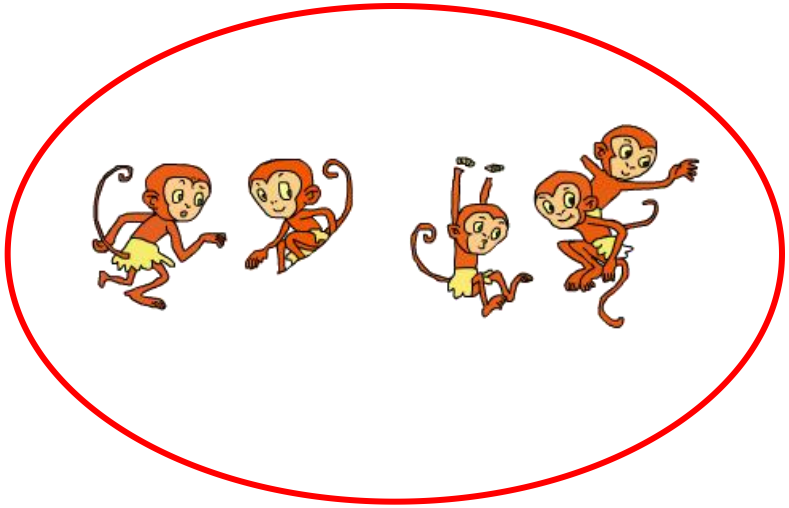

把3只 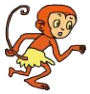 和2只 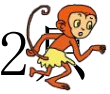 合起来是几只

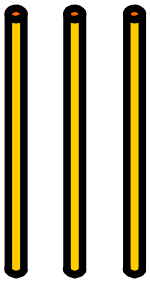

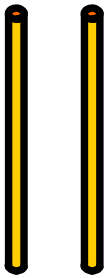

把3根小棒和2根小棒合起来是5根。

一共有5只 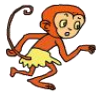 。

www.xkb1.com

新课标第一网
www.xkbl.com

探索新知

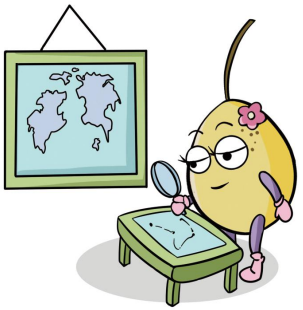

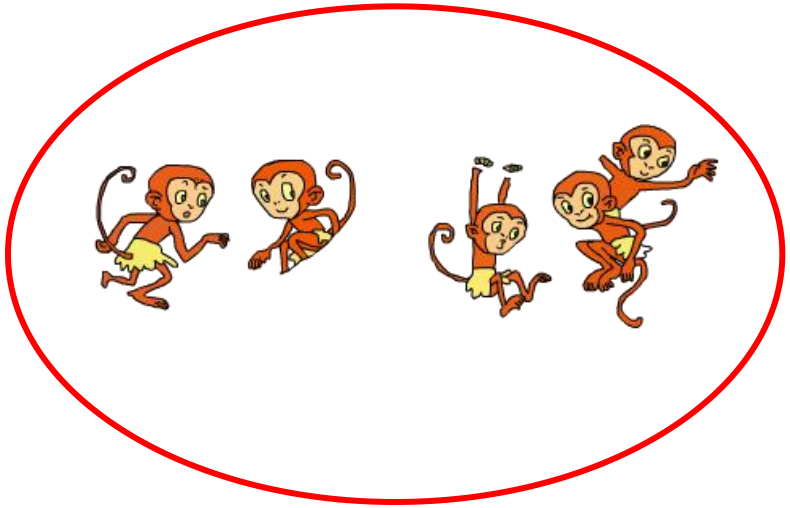

一共有几只 ？

把3只 和2只 合起来是几只

3　　2

5

3和2组成5。

把3和2合起来是5。

一共有5只 。

新课标第一网
www.xkbl.com

探索新知

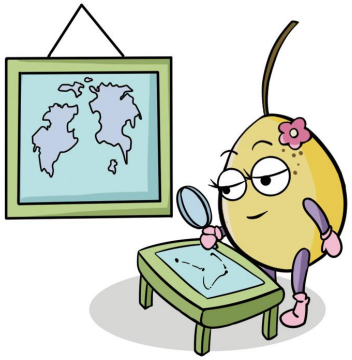

一共有几只 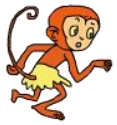 ？

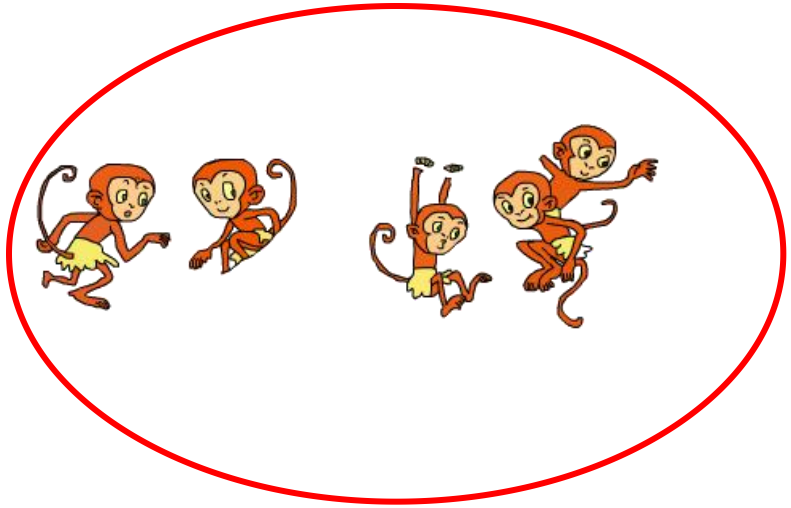

把3和2合起来是5。

（只）

加号

读作：3加2等于5。

新课标第一网
www.xkbl.com

探索新知

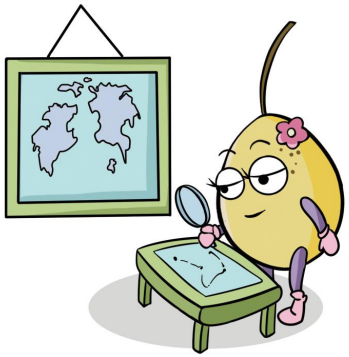

一共有几只 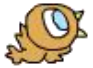 ？

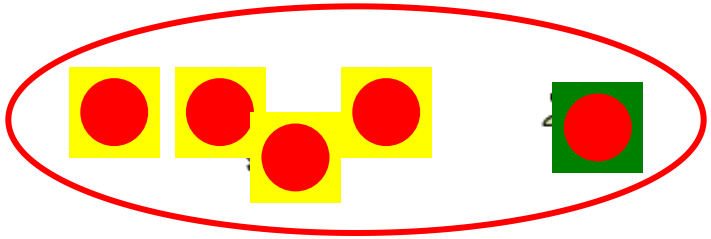

4　　1

＋　　＝ 5（只）

新课标第一网
www.xkb1.com

探索新知

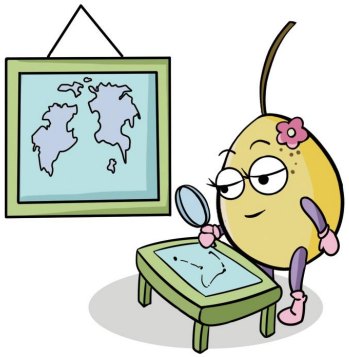

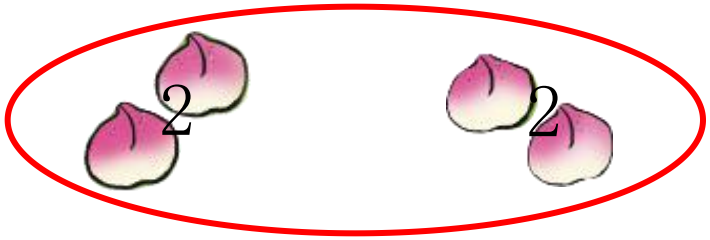

一共有几个 ？

+ = 4 (个)

www.xkb1.com

新课标第一网
www.xkbl.com

典题精讲

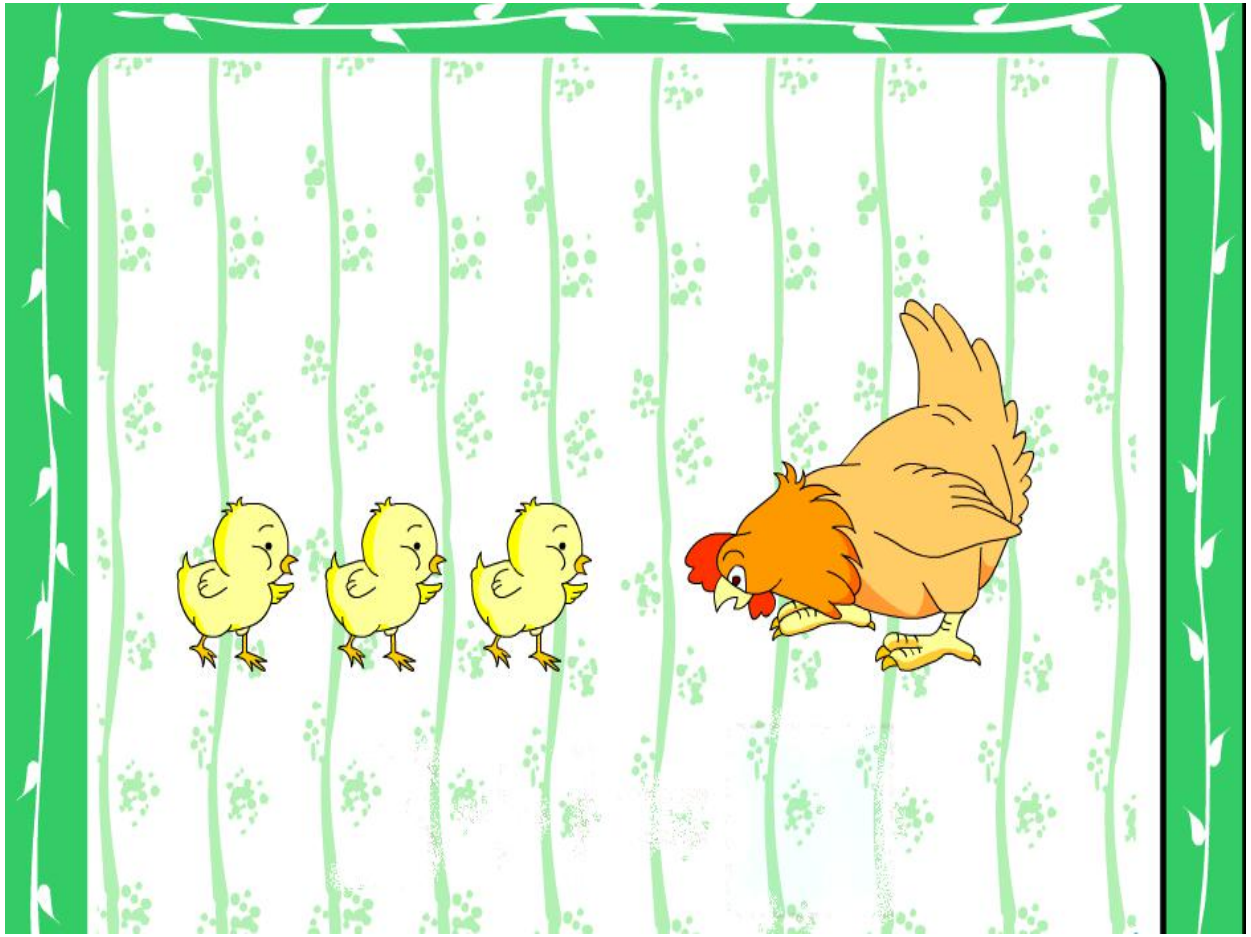

例

看图写算式。

3 + 1 = 4

新课标第一网
www.xkb1.com

易错提醒

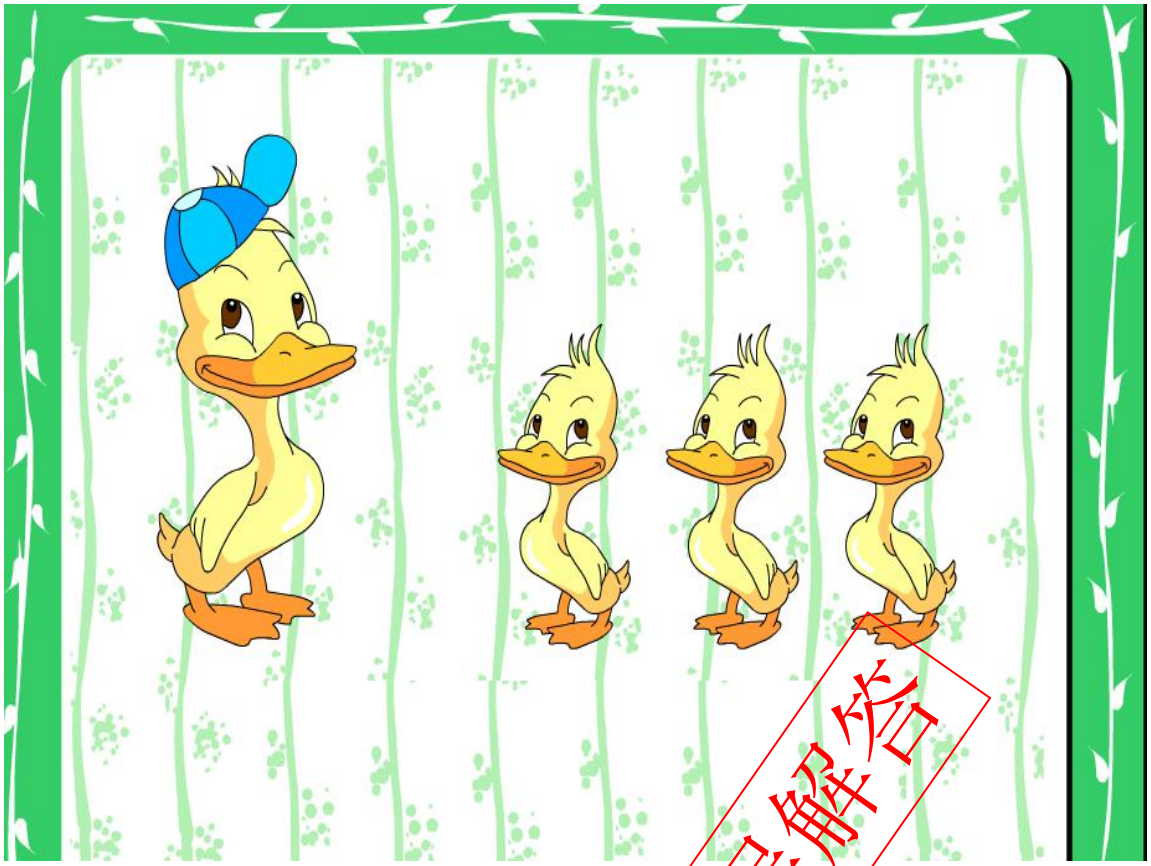

例

看图写算式。

1 + 3 = 5

错误解答

www.xkb1.com

新课标第一网
www.xkbl.com

易错提醒

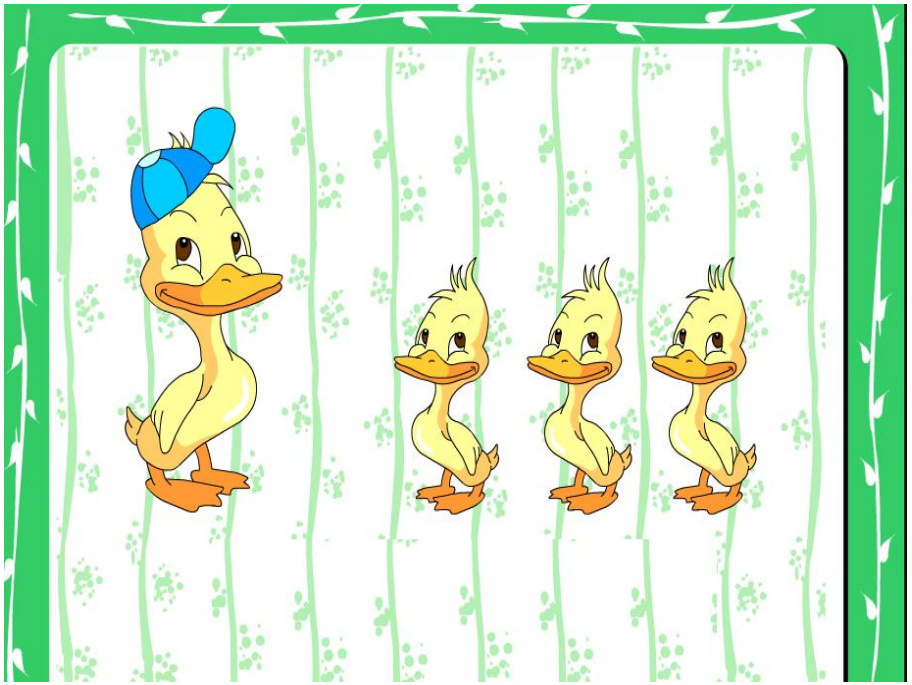

错误分析：　计算错误。

1 + 3 = 4

正确解答

新课标第一网
www.xkb1.com

学以致用

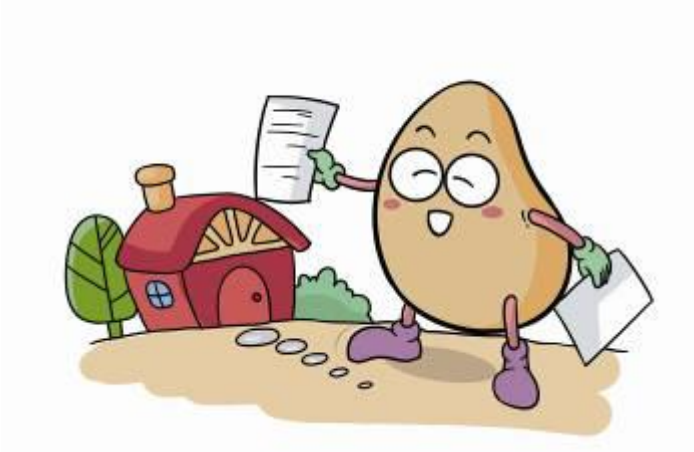

1、先画一画，再填得数。

2 + 3 = 5

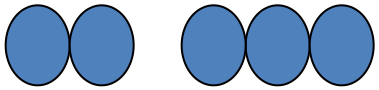

1 + 1 = 2

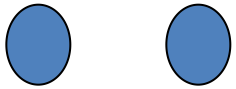

1 + 4 = 5

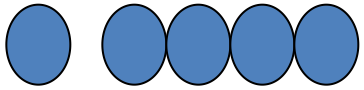

www.xkb1.com

新课标第一网
www.xkbl.com

学以致用

2. 摆一摆，填一填。

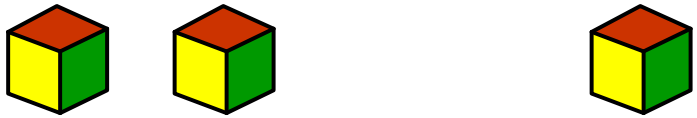

2和1合起来是（3　　）。

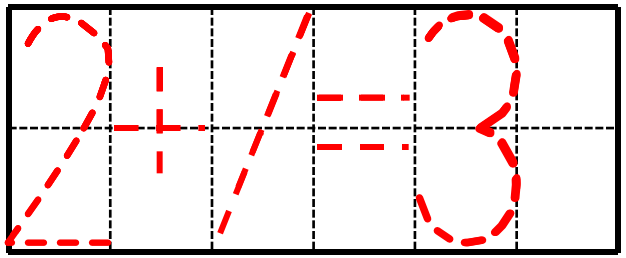

新课标第一网
www.xkb1.com

学以致用

3、

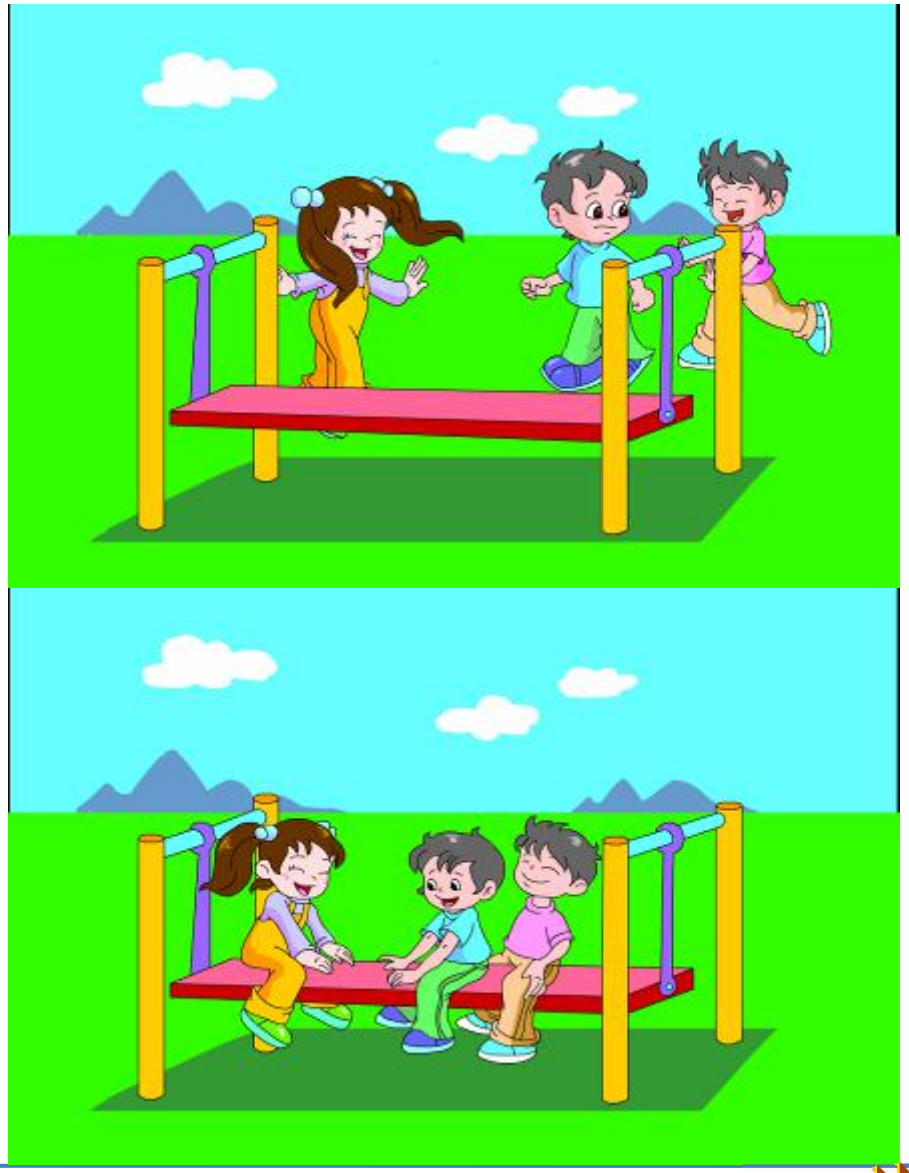

看图写算式。

1 ＋ 2 ＝ 3

www.xkb1.com

新课标第一网
www.xkbl.com

学以致用

4.

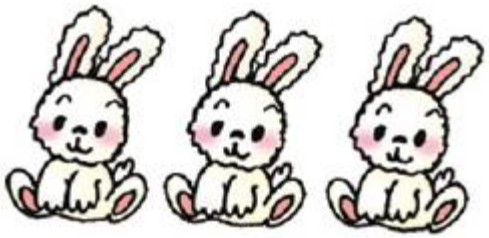

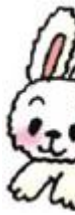

数一数，填一填。

一共有多少只小兔？

3+1=4（只）

新课标第一网
www.xkbl.com

学以致用

5.

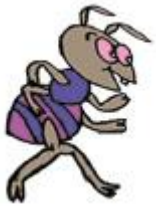

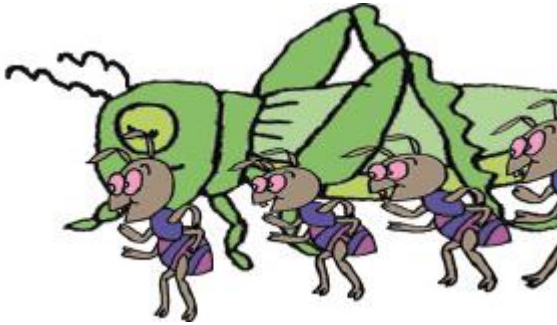

看图列式计算。

1 + 4 = 5(只)

新课标第一网
www.xkb1.com

课堂小结

这节课有什么收获？

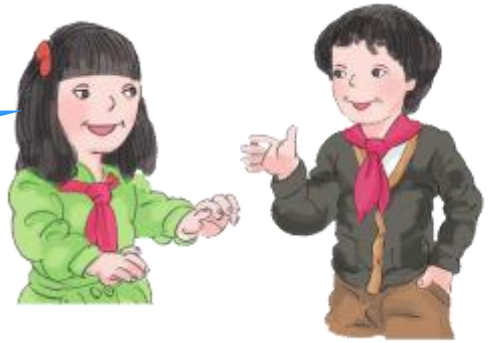

把两部分合起来，　我们就可以用加法来计算。

例如算式2+3=5，读作：2加3等于5。

www.xkb1.com