新课标第一网
www.xkb1.com

第四

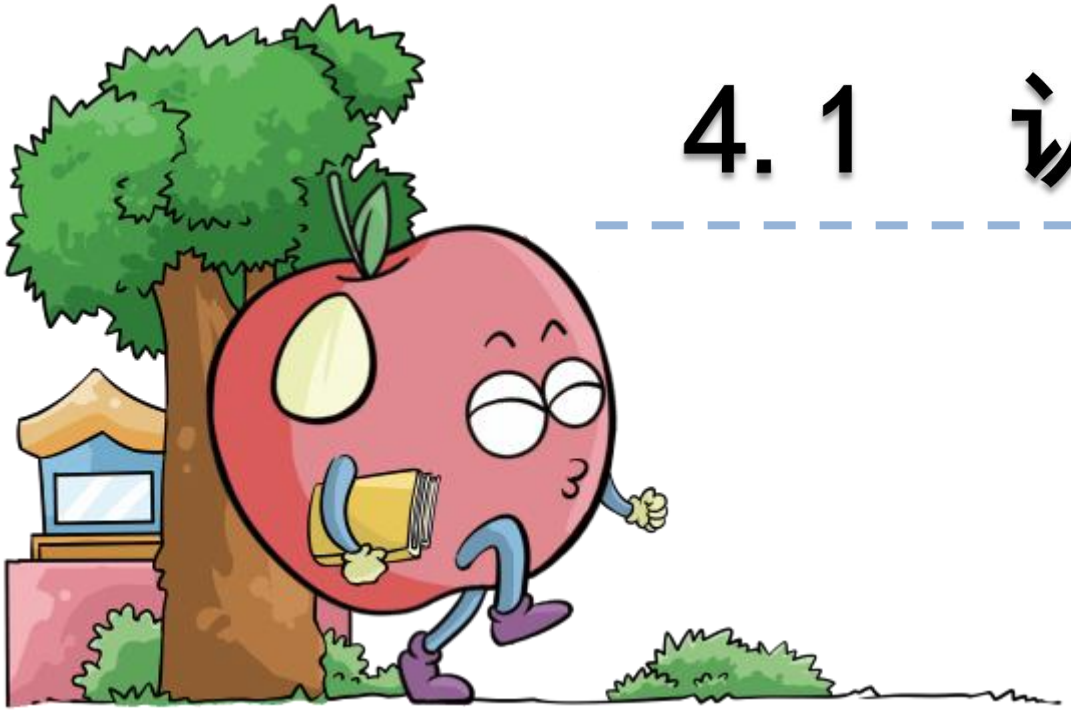

单元　　认识位置

4.1　认识位置

www.xkb1.com

新课标第一网
www.xkbl.com

学习目标

1. 学生在游戏中认识左右，前后、上下，初步学会用前后、上下、左右描述物体的相对位置。

2. 培养学生初步的判断能力，会用前后、上下、左右方位解决简单的实际问题。

3. 初步感受数学与生活的关系，产生用数学眼光观察周围事物的兴趣。

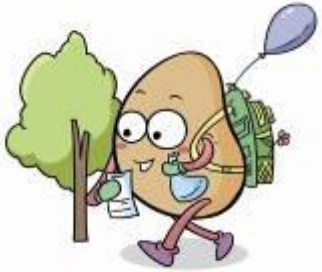

新课标第一网
www.xkbl.com

情景导入

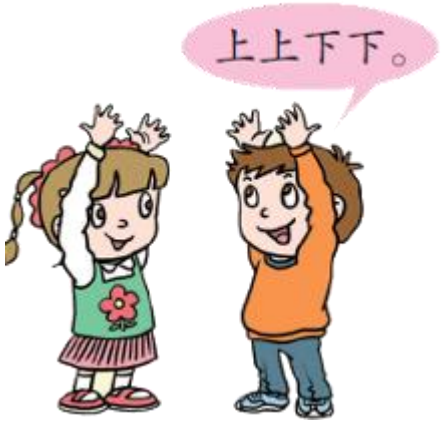

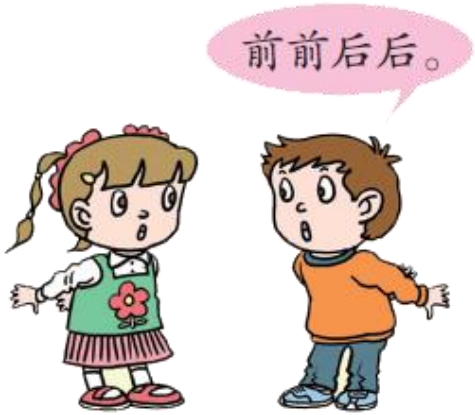

从图中你知道了哪些数学信息？

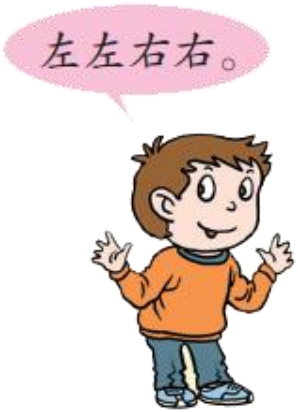

根据这些信息，你能提出什么数学问题？

新课标第一网
www.xkb1.com

探索新知

哪边是左？哪边是右呢？

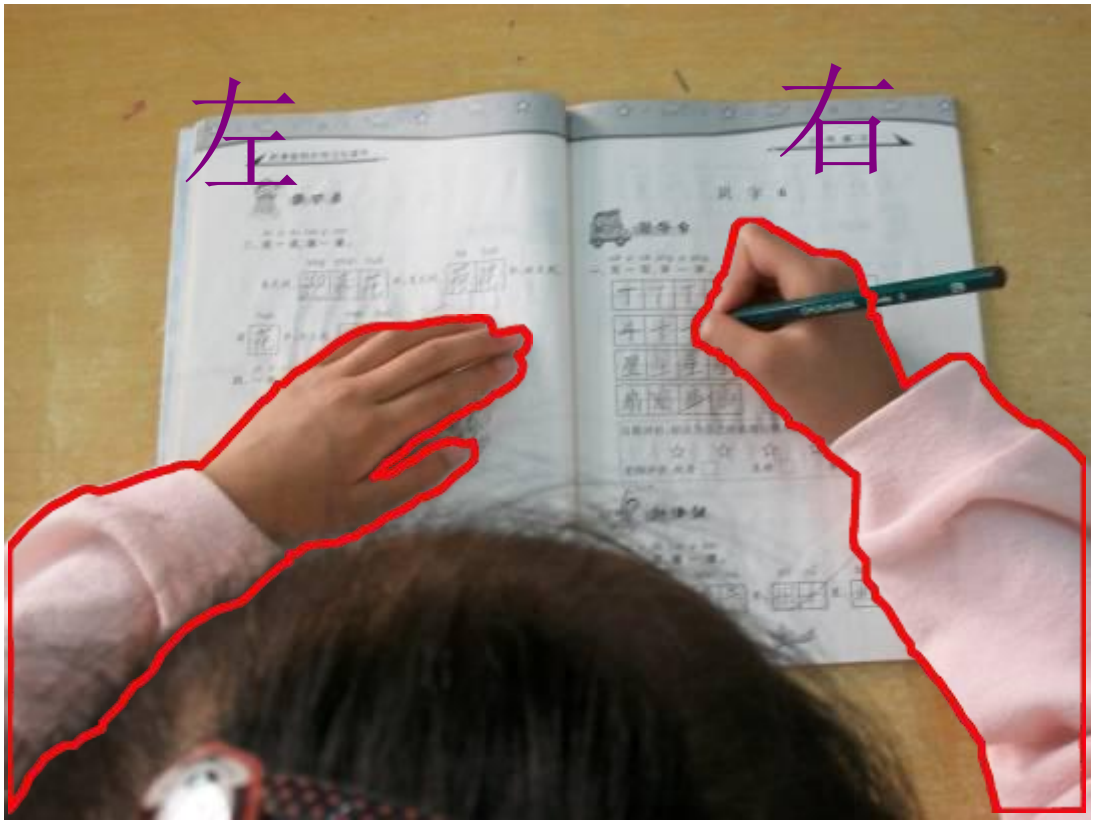

写字时

右手握笔

左手按纸

左手、右手是一对好朋友，团结起来力量大！

www.xkb1.com

新课标第一网
www.xkbl.com

探索新知

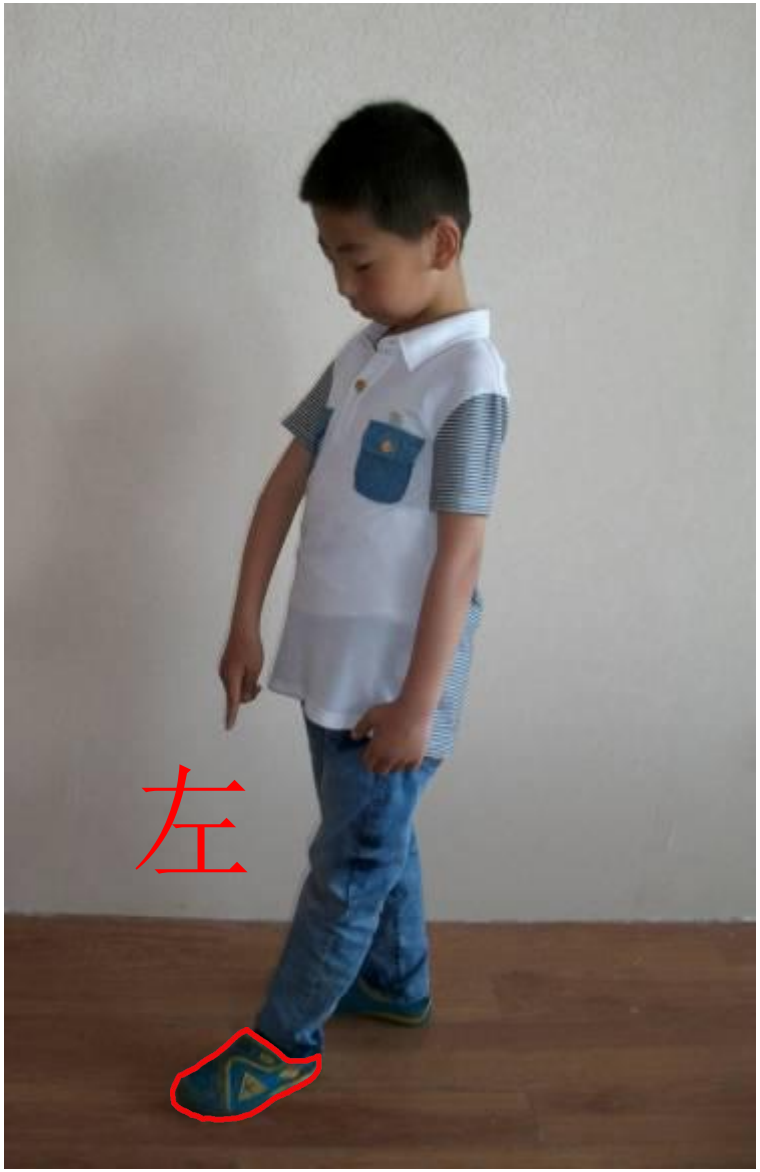

稍息时，

要伸左脚。

新课标第一网
www.xkb1.com

探索新知

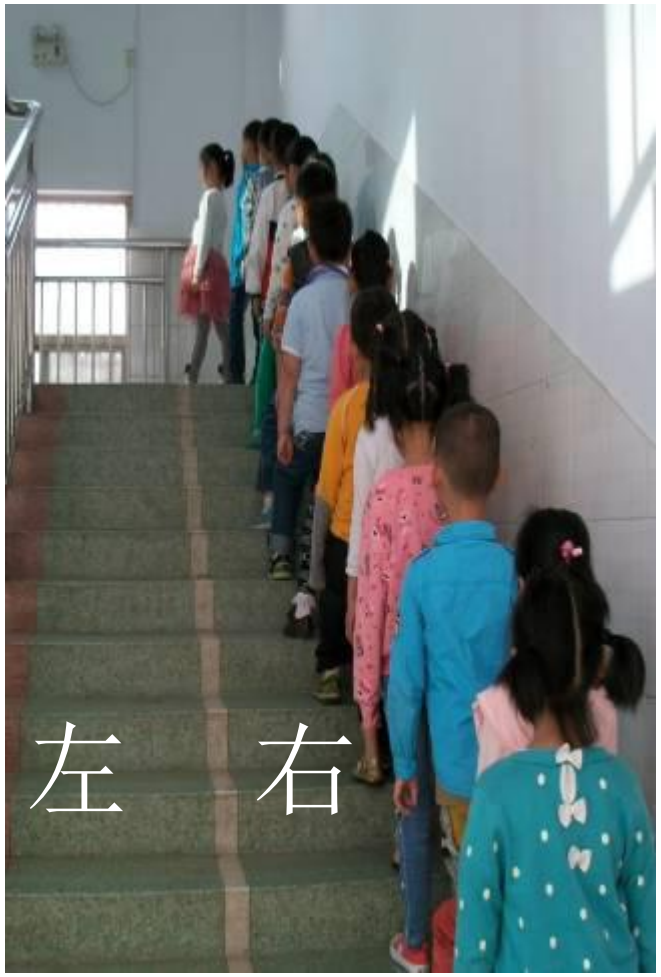

上下楼梯要靠右行。

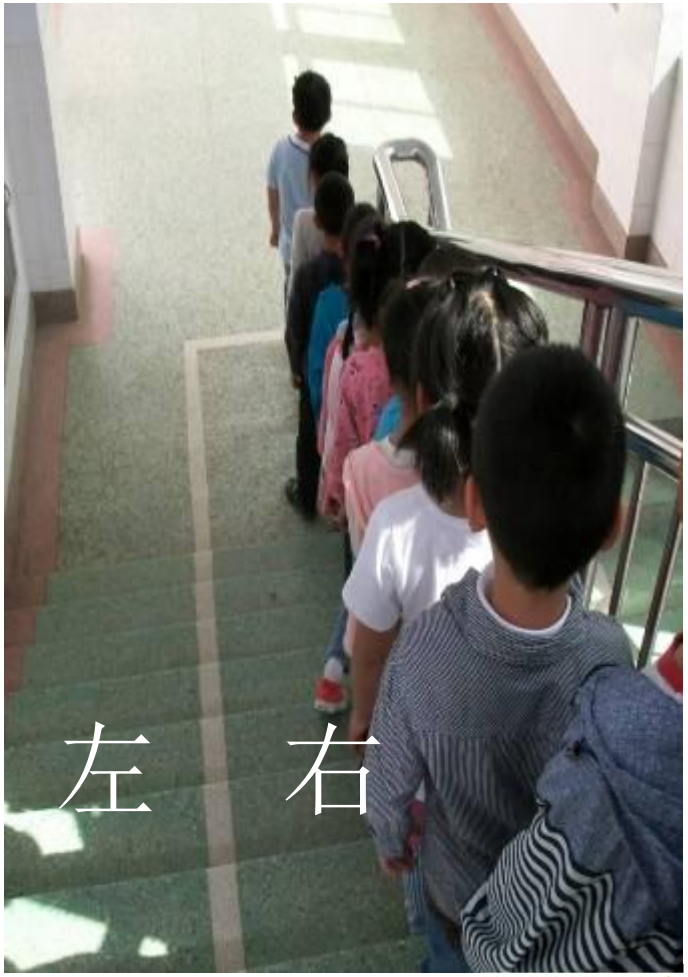

www.xkb1.com

新课标第一网
www.xkbl.com

探索新知

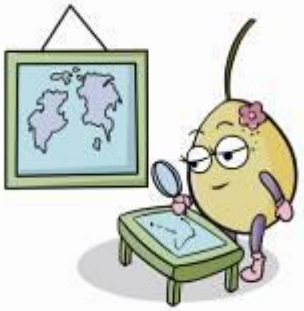

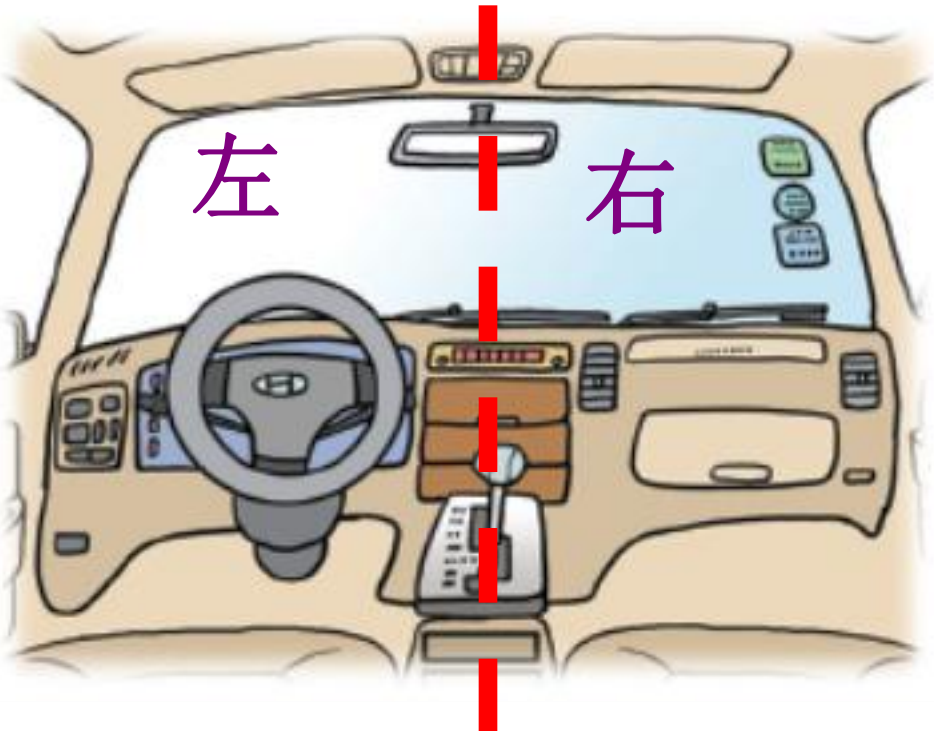

汽车方向盘在左侧。

新课标第一网
www.xkbl.com

典题精讲

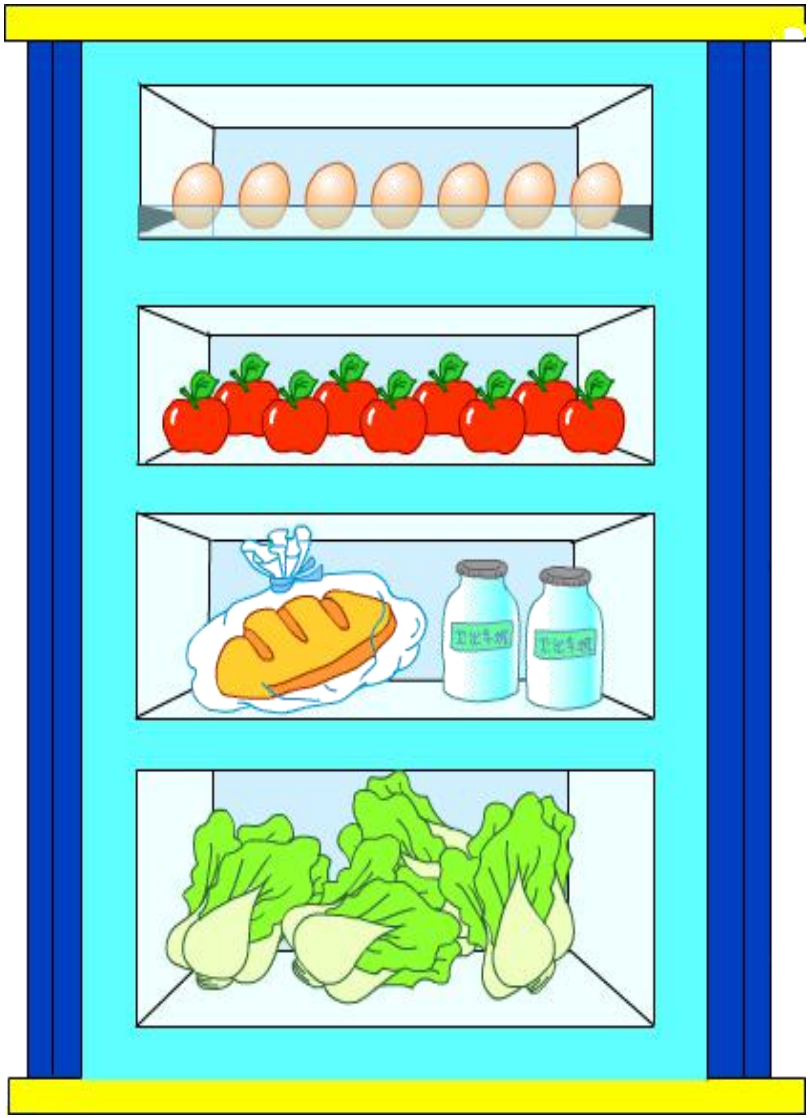

例

苹果上面是（鸡蛋　　）

面包下面是（青菜　　）

（青菜　　）上面是牛奶

（鸡蛋　　）下面是苹果

新课标第一网
www.xkbl.com

典题精讲

例

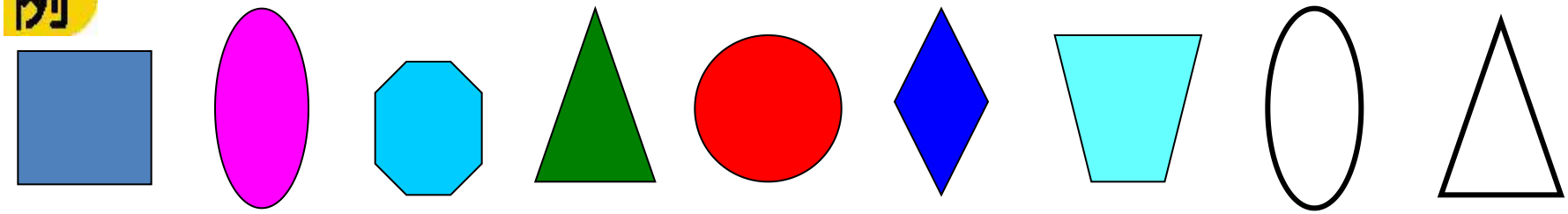

1、从左面数， 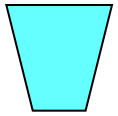 排第（ 7 ）， 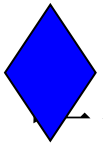 排第（ 6 ）位

2、从右面数， 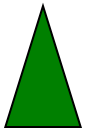 排第（ 6 ）， 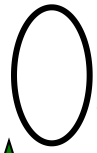 排第（ 2 ）位

3、 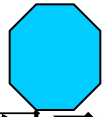 的左边有（ 2 ）个图形， 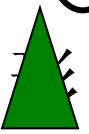 的右边有（ 5 ）个图形。

4、 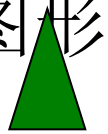 的左边有（ 3 ）个图形， 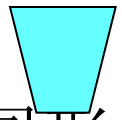 的右边有（ 2 ）个图形。

新课标第一网
www.xkbl.com

易错提醒

按要求贴画。

例

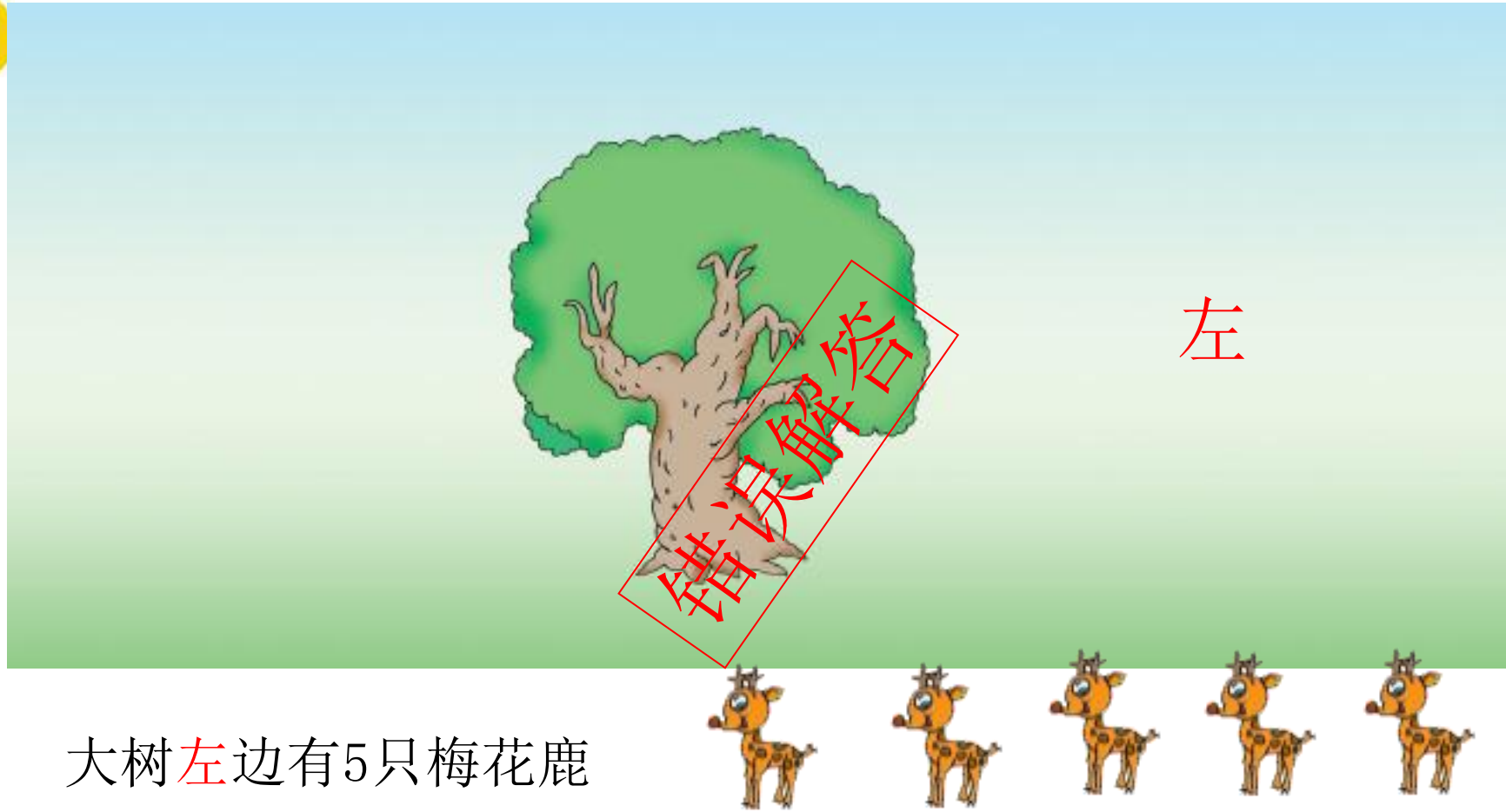

大树左边有5只梅花鹿

新课标第一网
www.xkb1.com

易错提醒

错误分析：　左右颠倒。

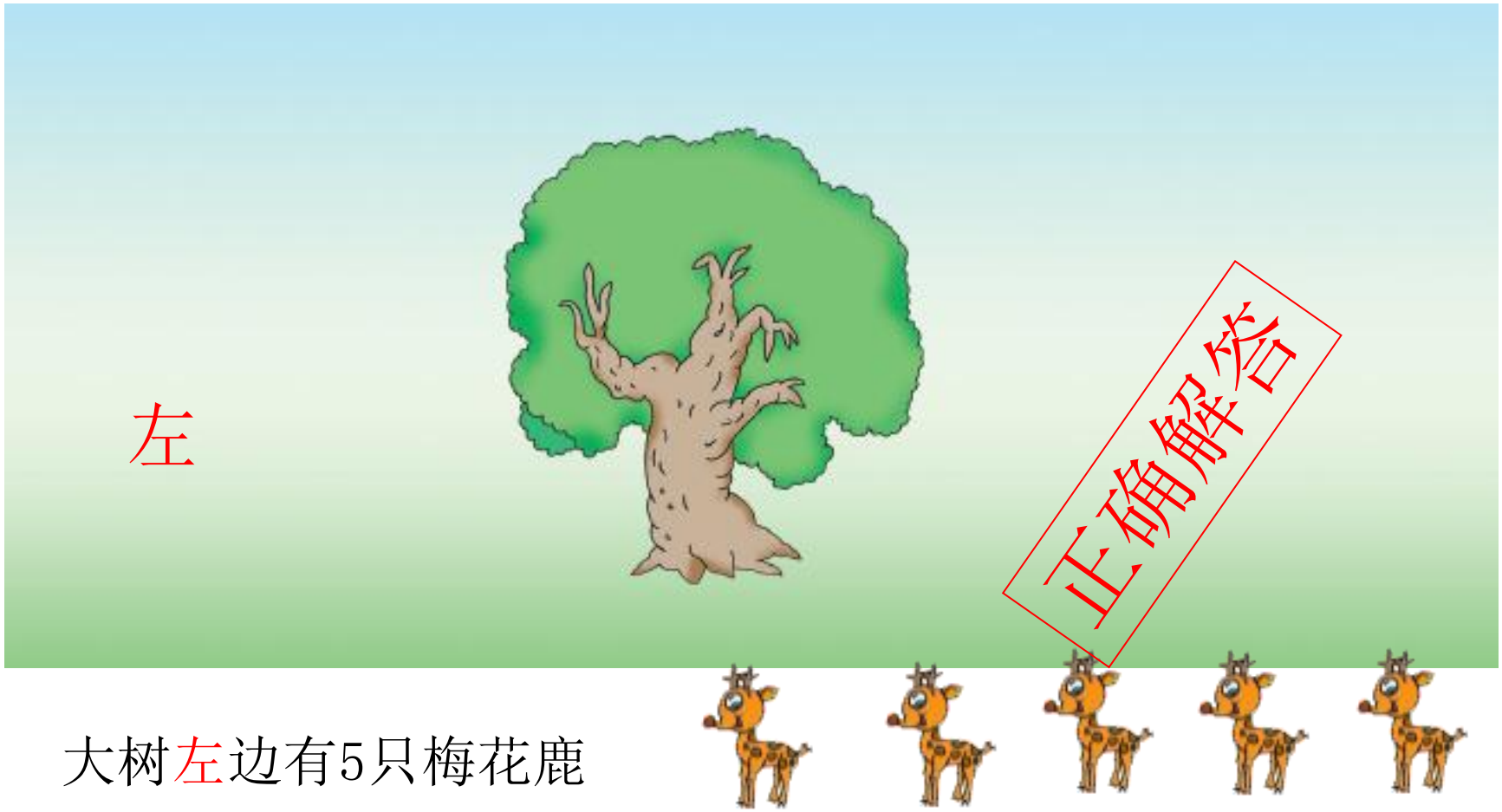

大树左边有5只梅花鹿

www.xkb1.com

新课标第一网
www.xkbl.com

学以致用

1、

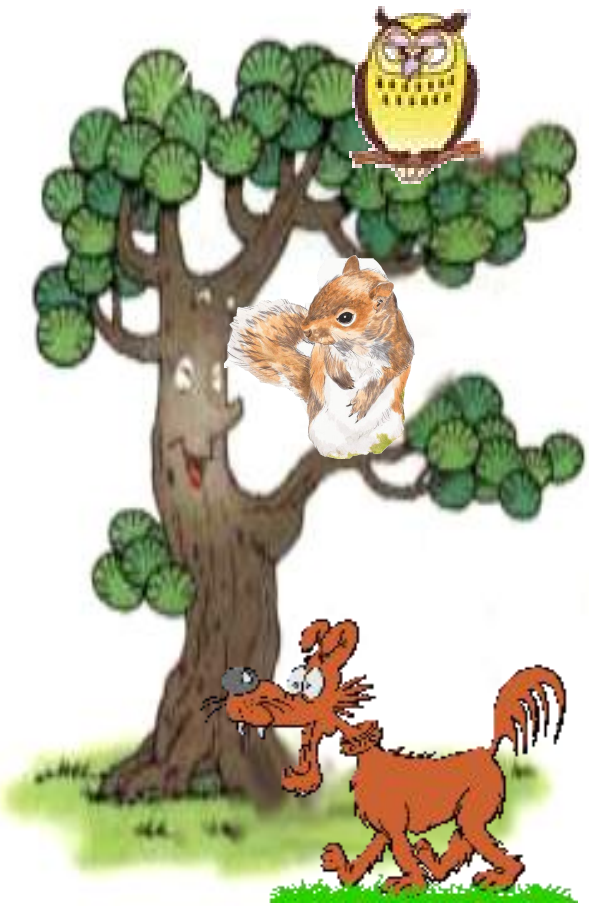

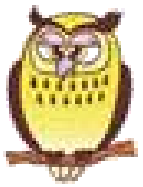 在 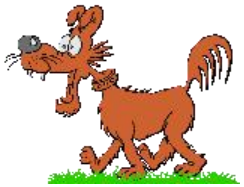 的 上 面

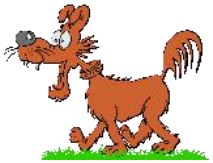 在 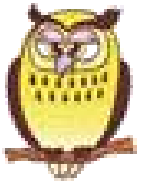 的 下 面

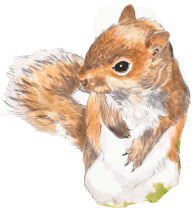 在 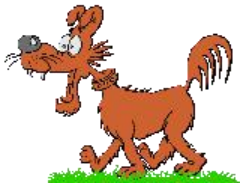 的 上 面

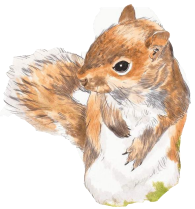 在 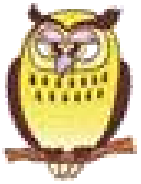 的 下 面

新课标第一网
www.xkb1.com

学以致用

2.

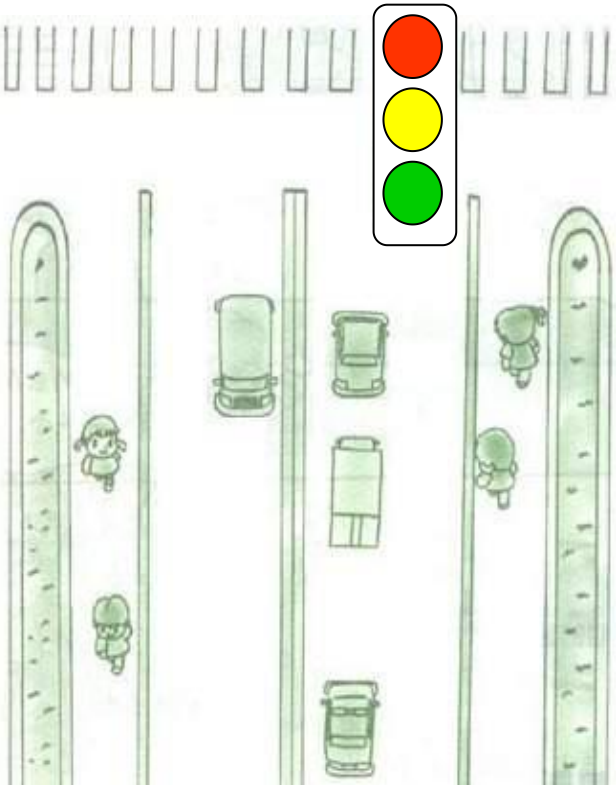

填一填。

红灯在黄灯的__上__面，

绿灯在黄灯的__下__面

红灯亮，汽车停；

绿灯亮，汽车行。

汽车、行人靠__右__走，

小朋友们！

交通规则要牢记！

www.xkb1.com

新课标第一网
www.xkbl.com

学以致用

3. 按要求贴画。

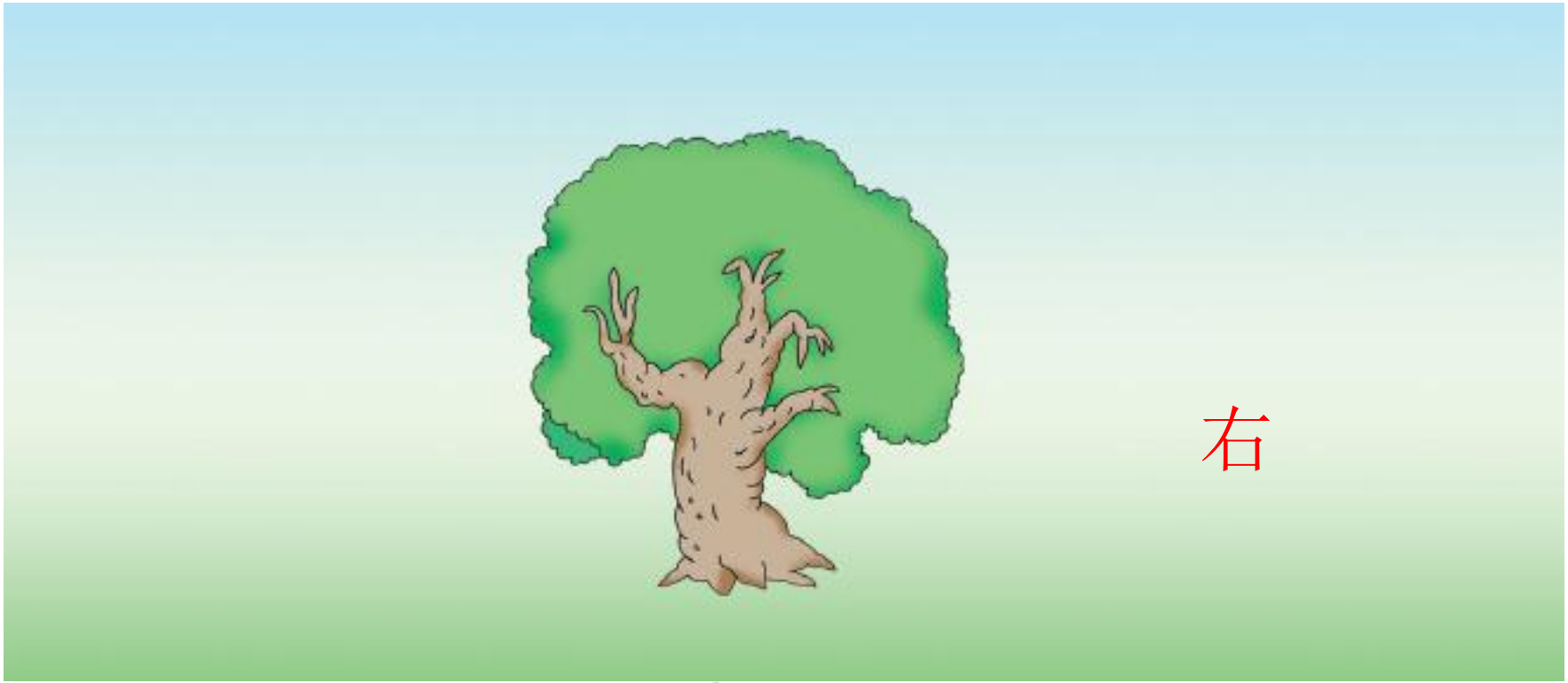

大树右边有3只小兔

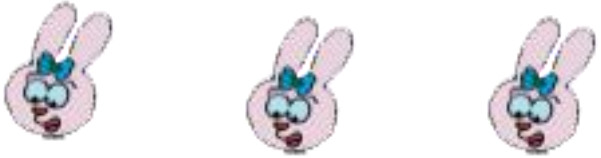

点击小兔

新课标第一网
www.xkbl.com

学以致用

4.

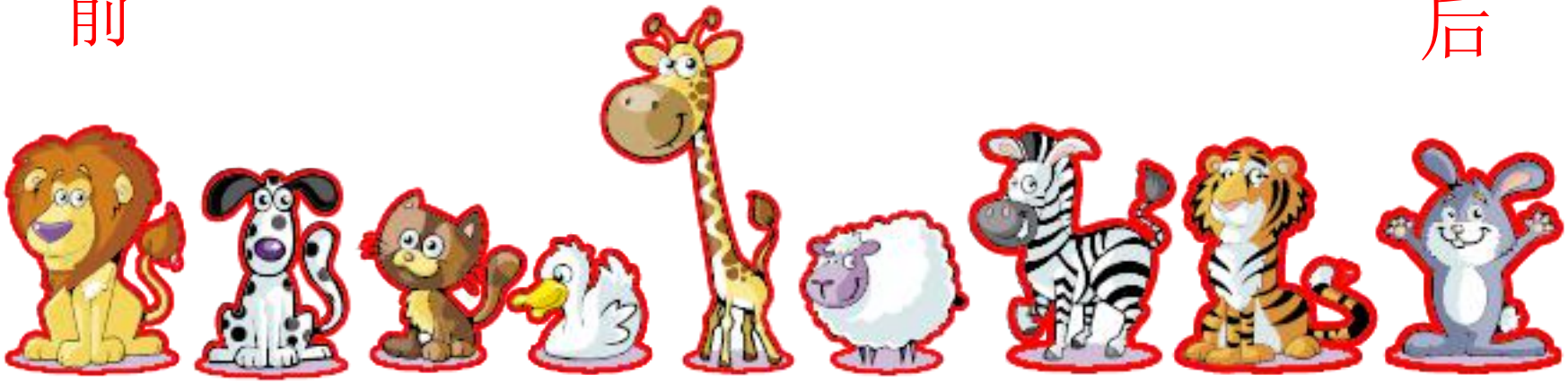

小动物排序。

前　　后

1　2　3　6　5　4　3　2　1

从前面数，小猫的排在最前面，排在最后面的是鸭子。（从后面数，小猫的排在最后。）。

（　　）。

（　　）。

（　　

新课标第一网
www.xkb1.com

学以致用

5.

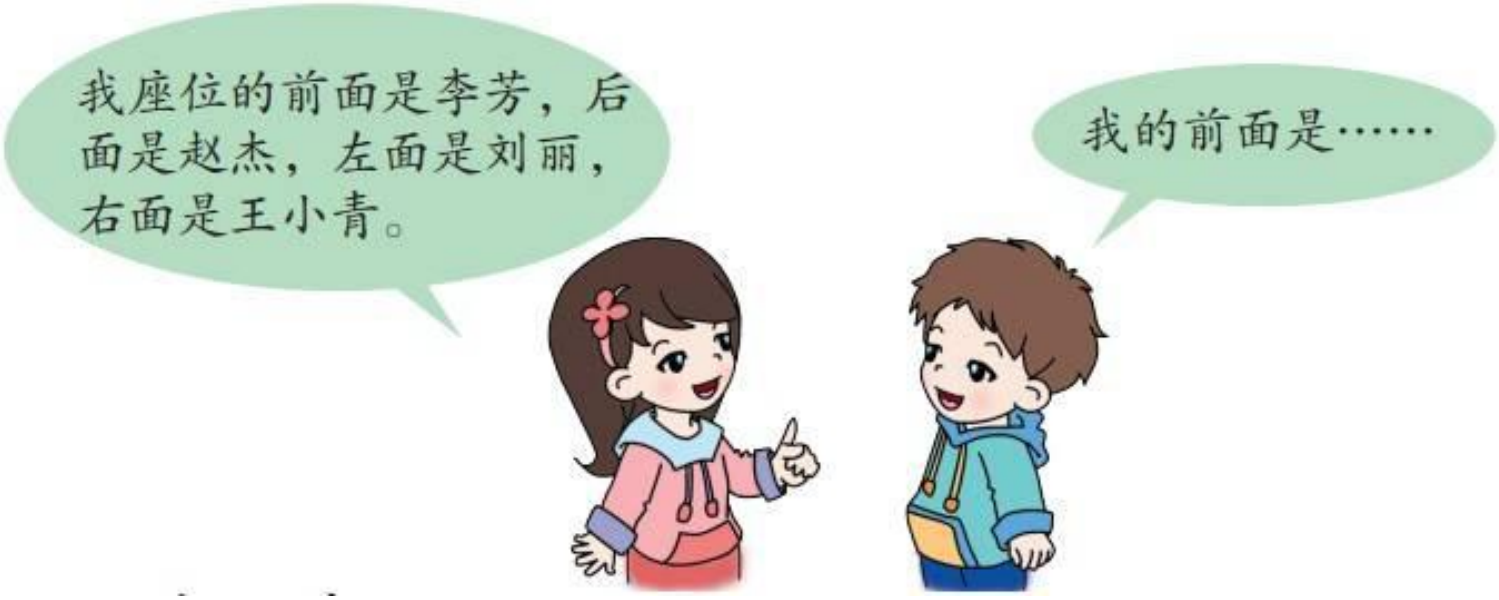

介绍一下你的前后左右都是谁？

www.xkb1.com

新课标第一网
www.xkbl.com

课堂小结

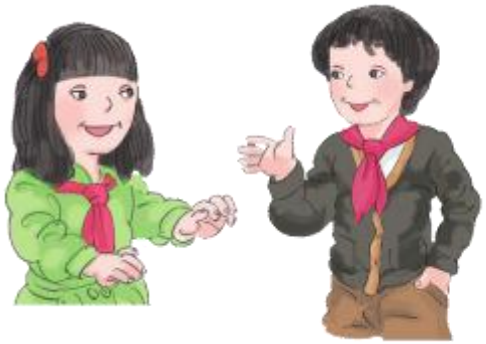

我们学习了哪些表示物体位置的方向？

上、下

前、后

左、右