第 5 单元　6~10的认识和加减法

第 4 课时　用 数 学

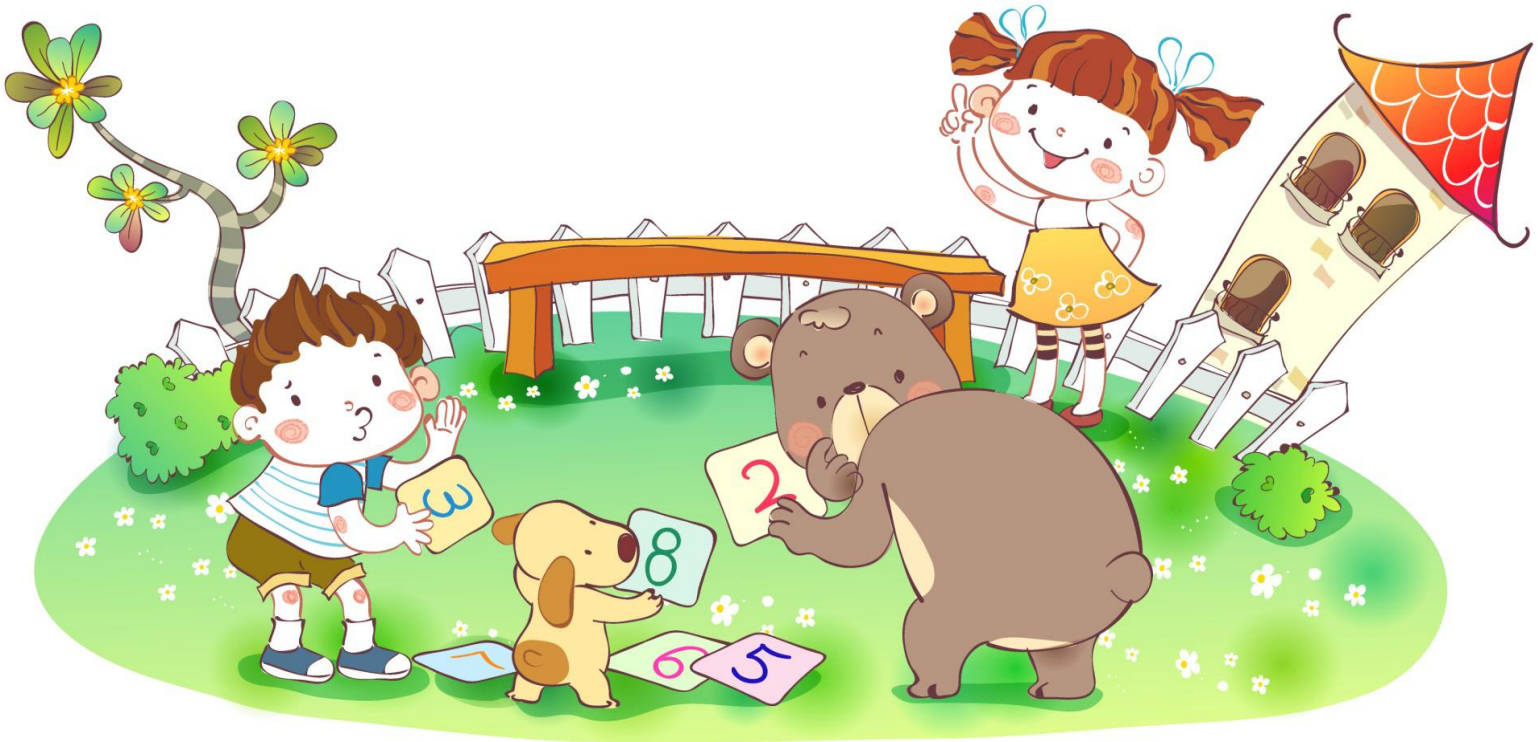

探究新知

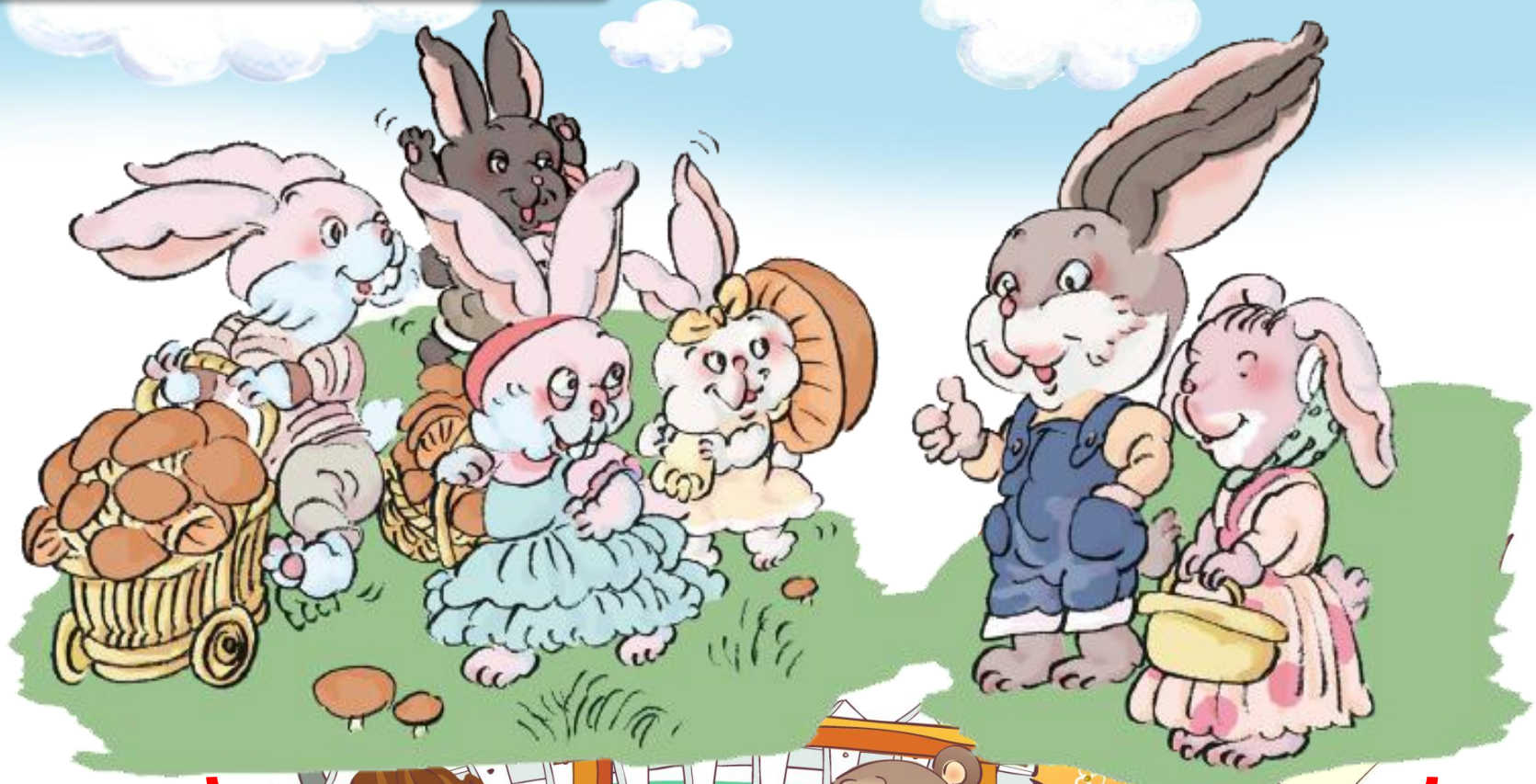

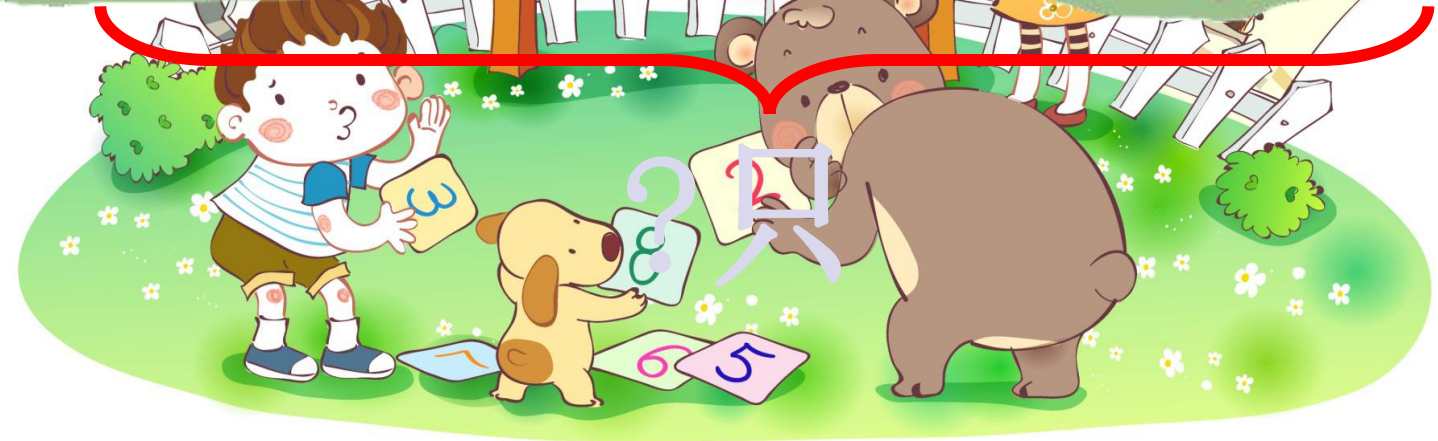

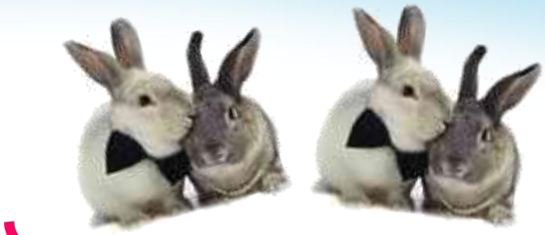

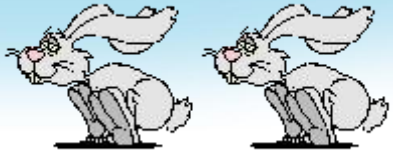

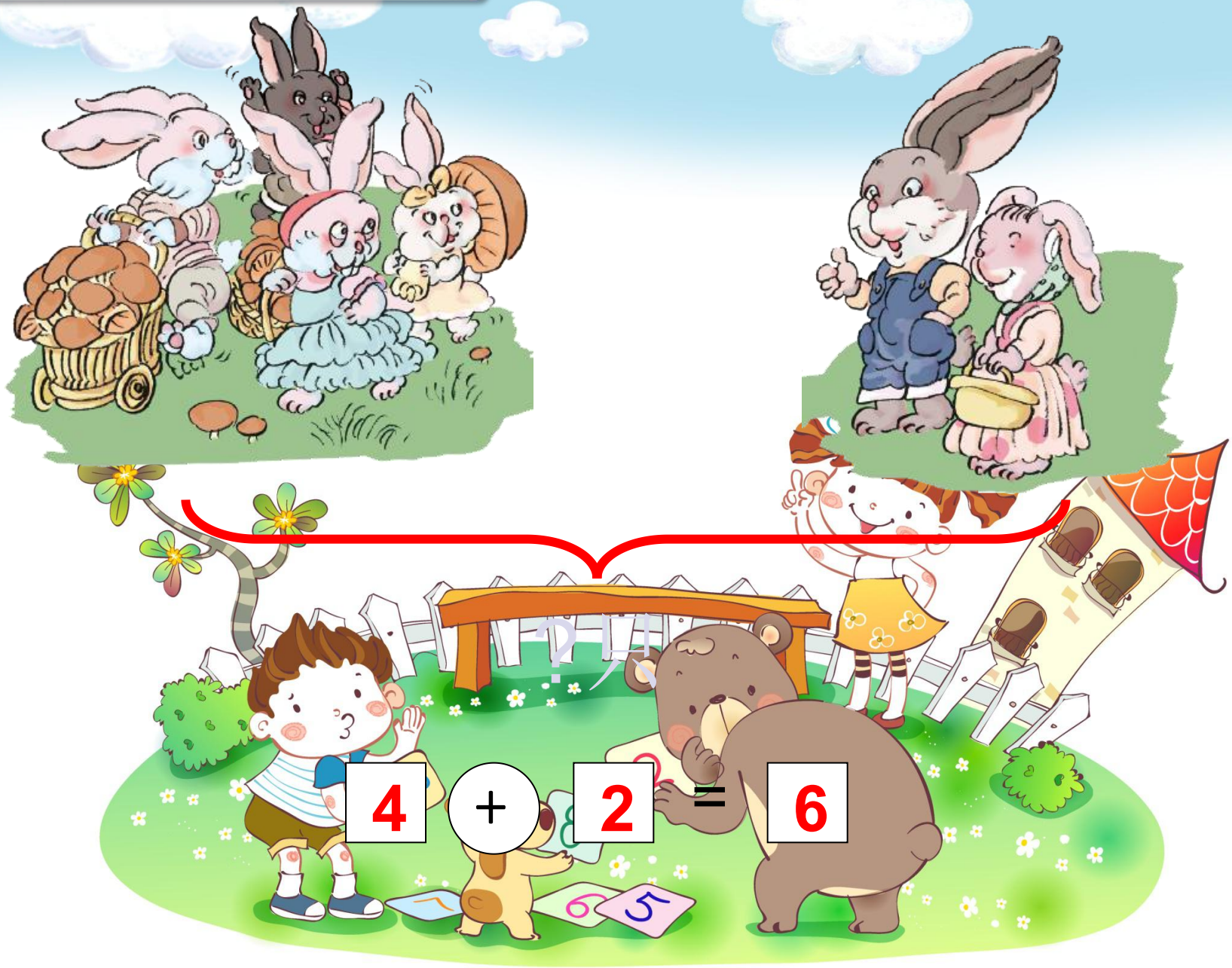

？只

表示:求一共有几只兔子？

左边有（ 4 ）只兔子，
右边有（ 2 ）只兔子，
一共有（ 6 ）只兔子。

4 + 2 = 6

做一做

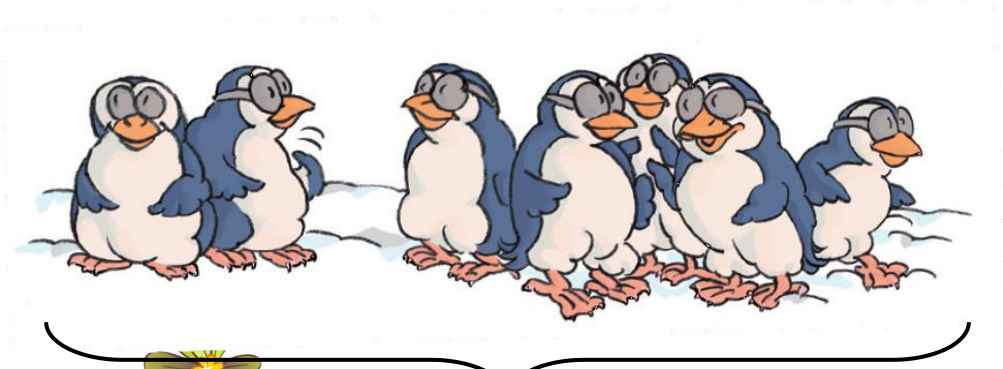

? 只

左边有 2 只，
右边有 5 只。
一共有几只？

2 ＋ 5 ＝ 7（只）

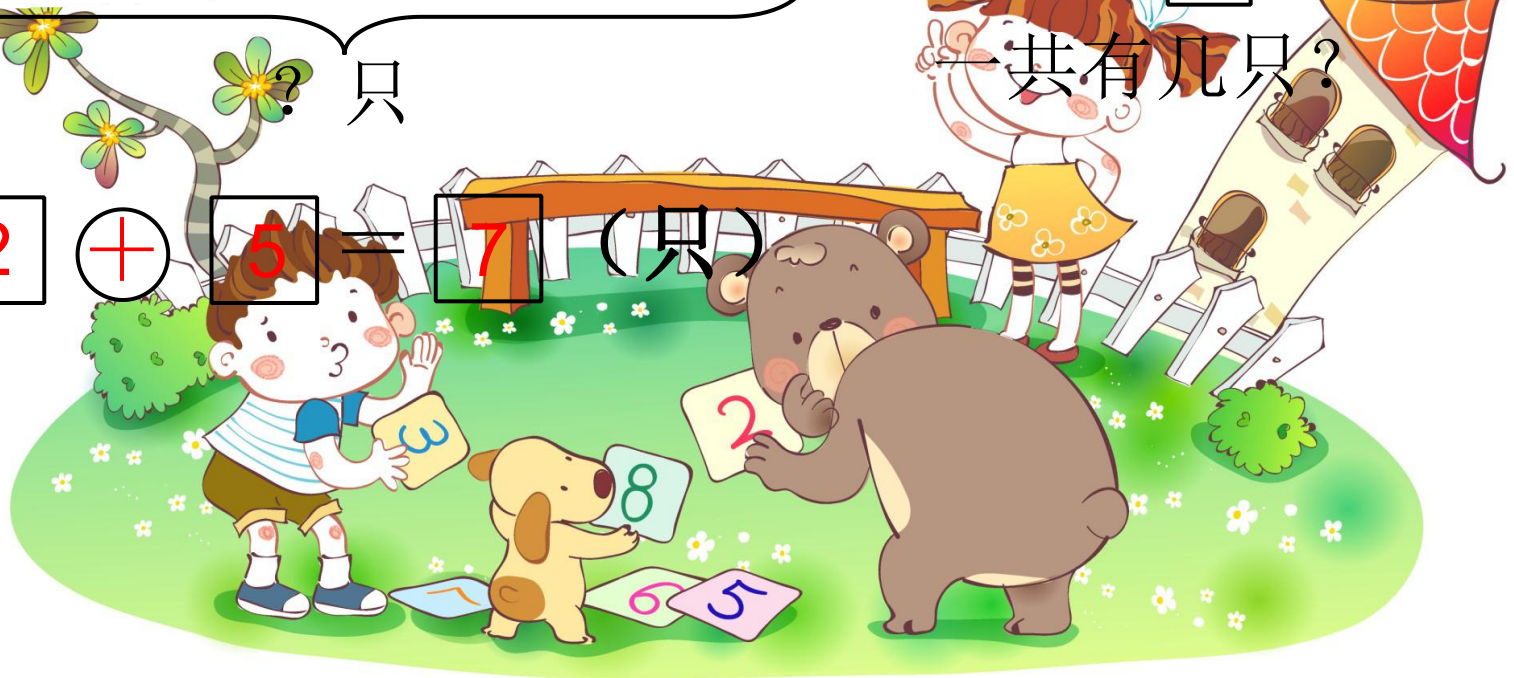

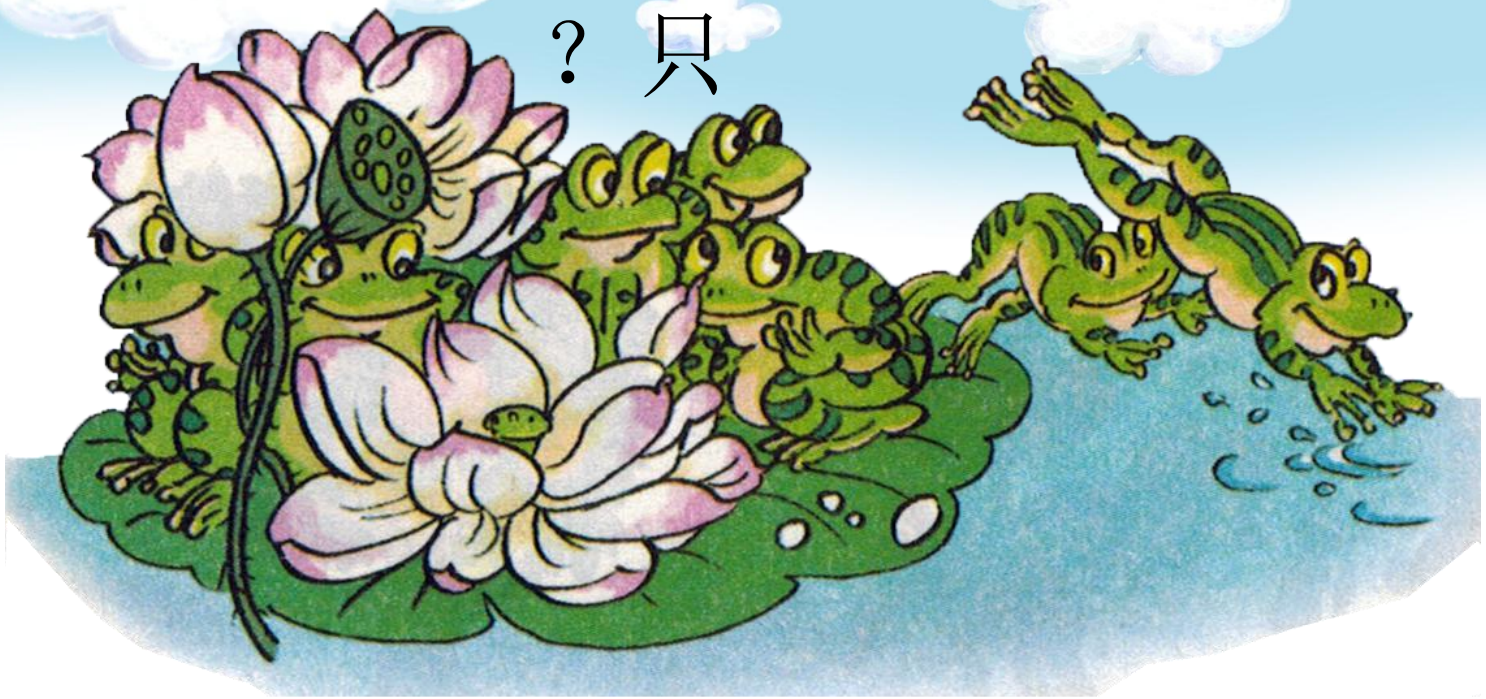
？只

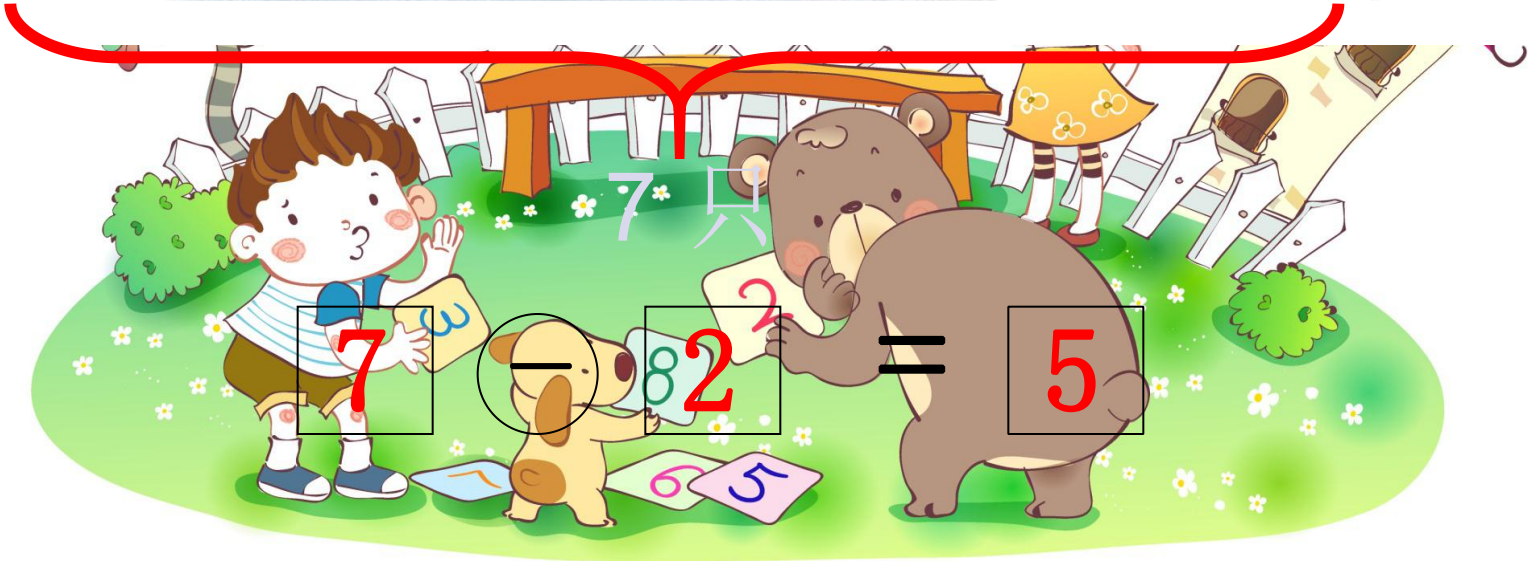
7只
7 − 2 = 5

探究新知

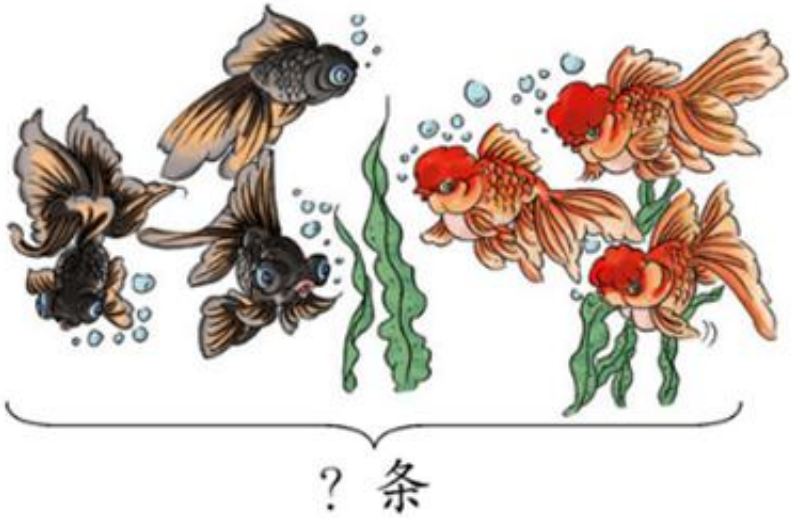

左边有 3 条鱼，
右边有 3 条鱼。
一共有几条鱼？

3 ＋ 3 = 6（条）

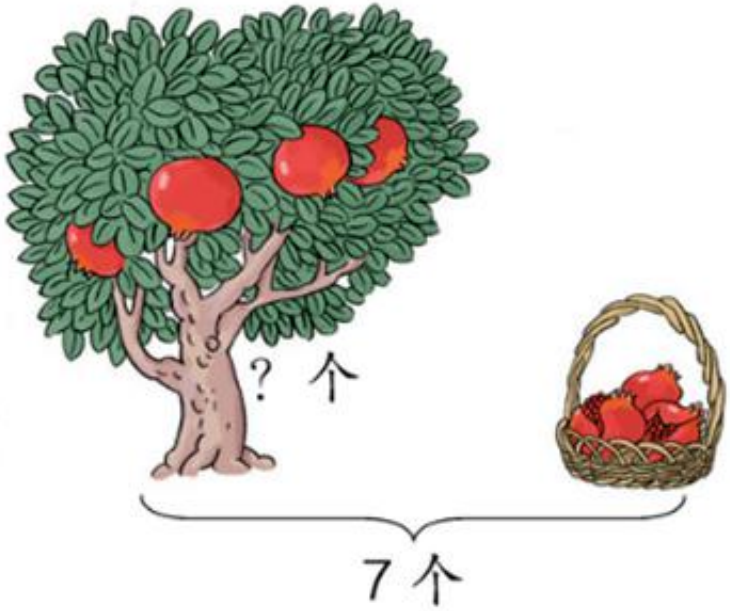

一共有 7 个，
摘了 3 个。
树上还有几个？

7 － 3 = 4（个）

说一说图中告诉我们什么，要解决的问题是什么，再解答。

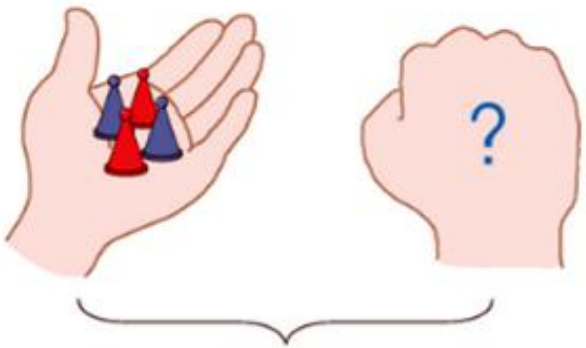

6 个

6 − 4 = 2（个）

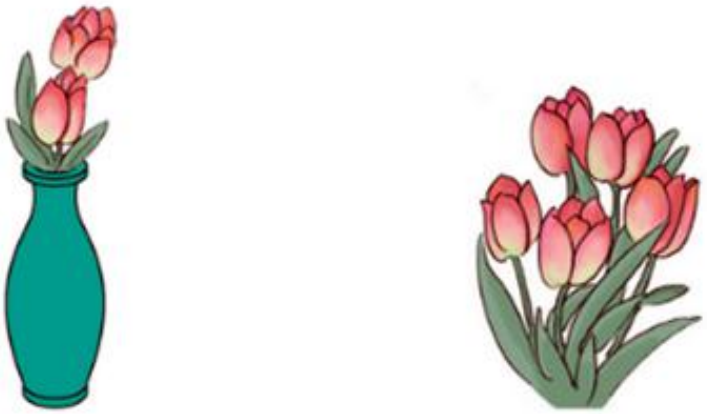

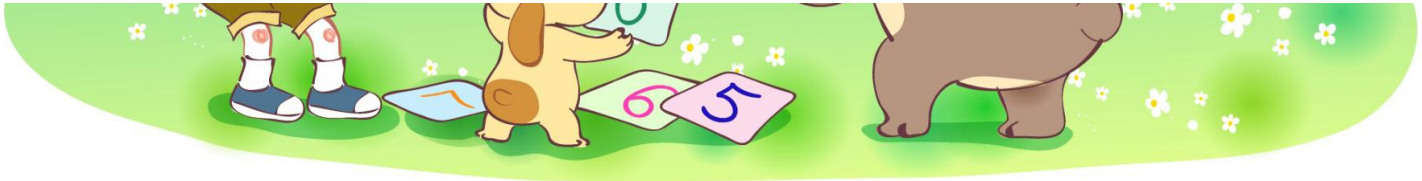

？朵

2 ＋ 5 = 7（朵）