第 6 单元　11~20各数的认识

第 2 课时　11 ~ 20 各数的写法

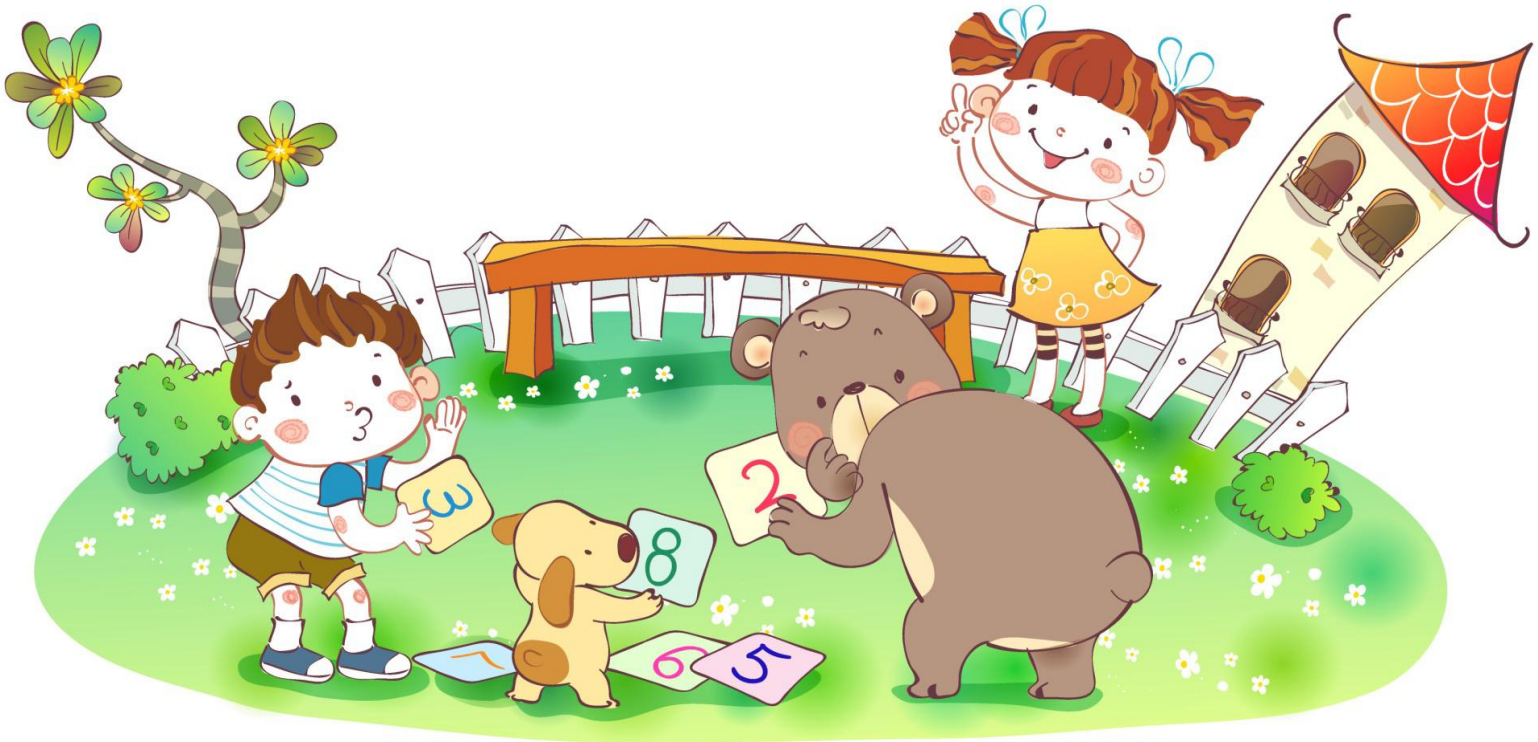

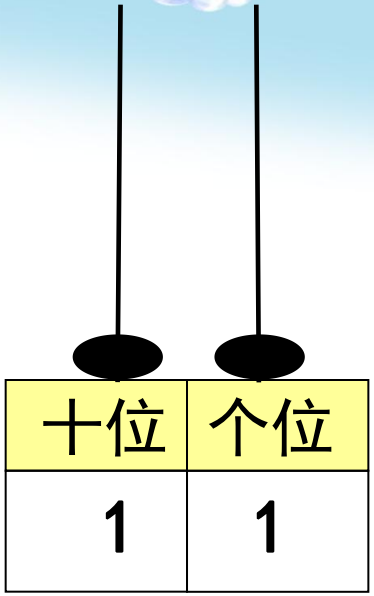

十位	个位
1	1

它的名字叫
计数器。

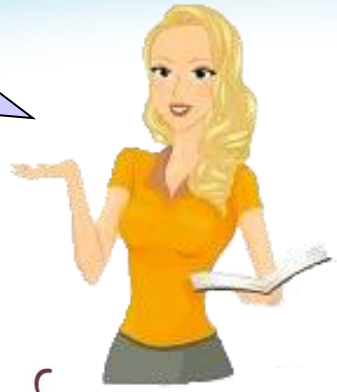

从右边起第一位是个位，第二位是十位。有1个十在十位写1，有2个十在十位写2。有几个一在个位写几。

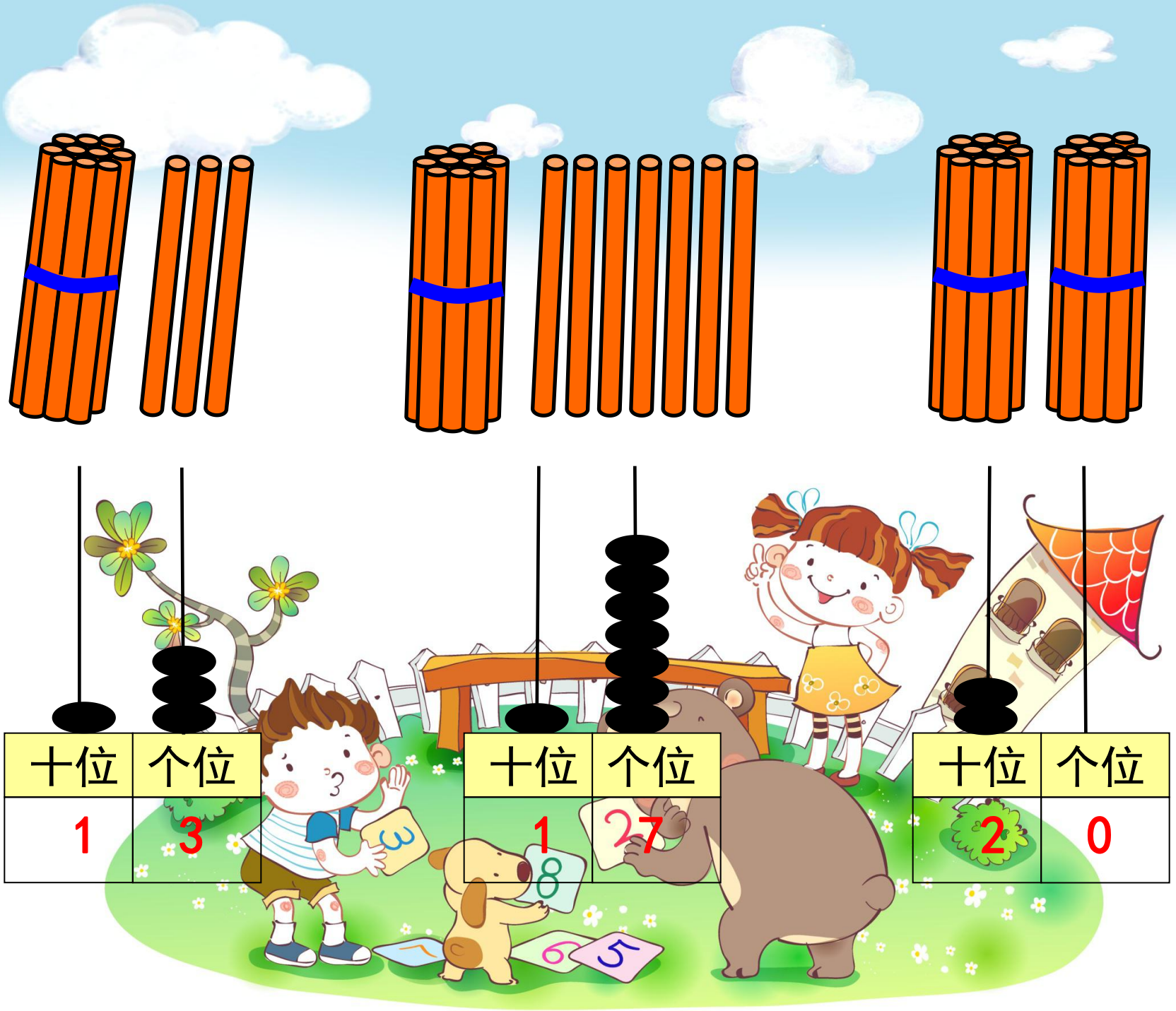
十位
个位
1
3
十位
个位
1
27
十位
个位
2
0

读写出下面各数。

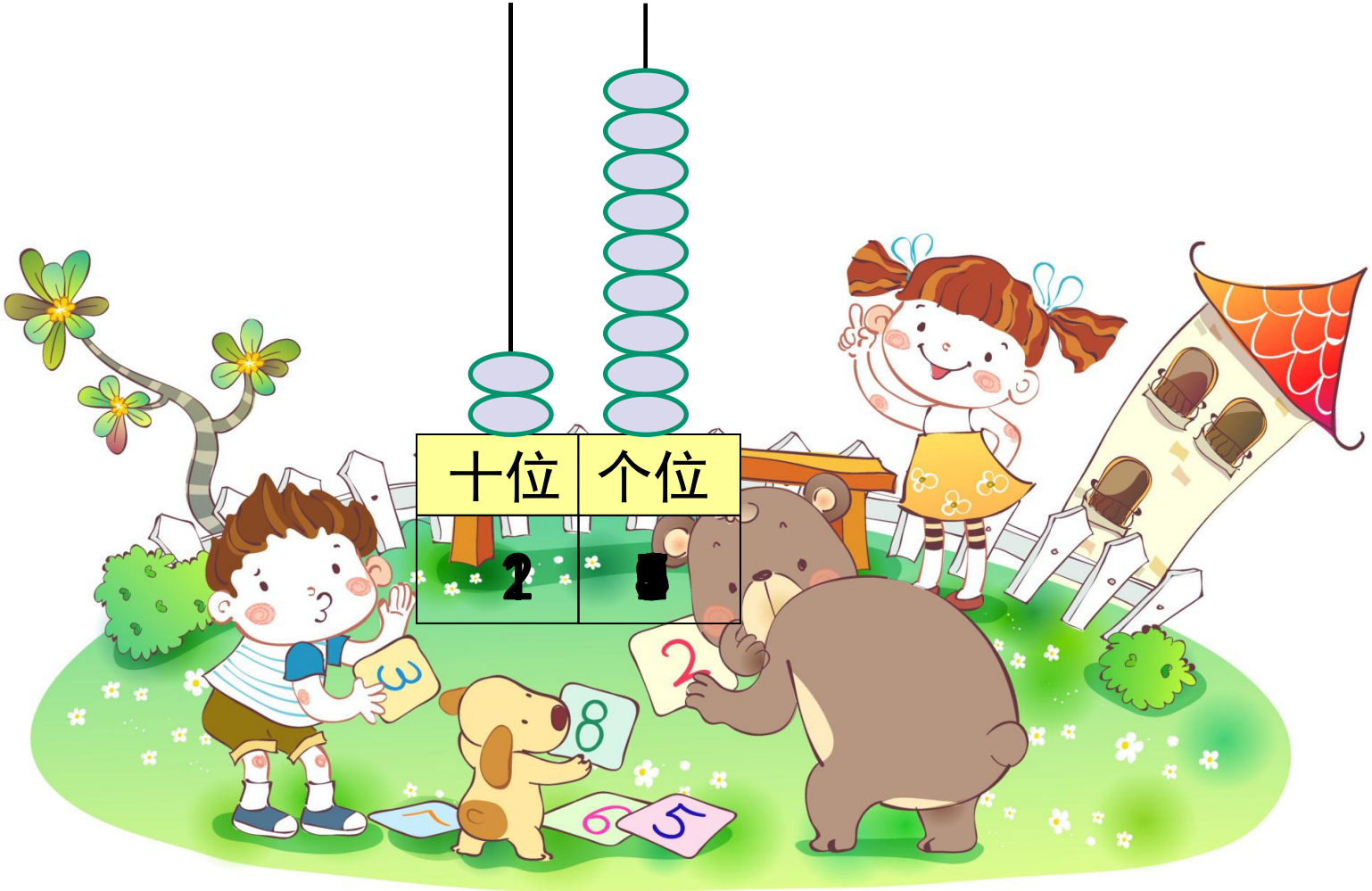

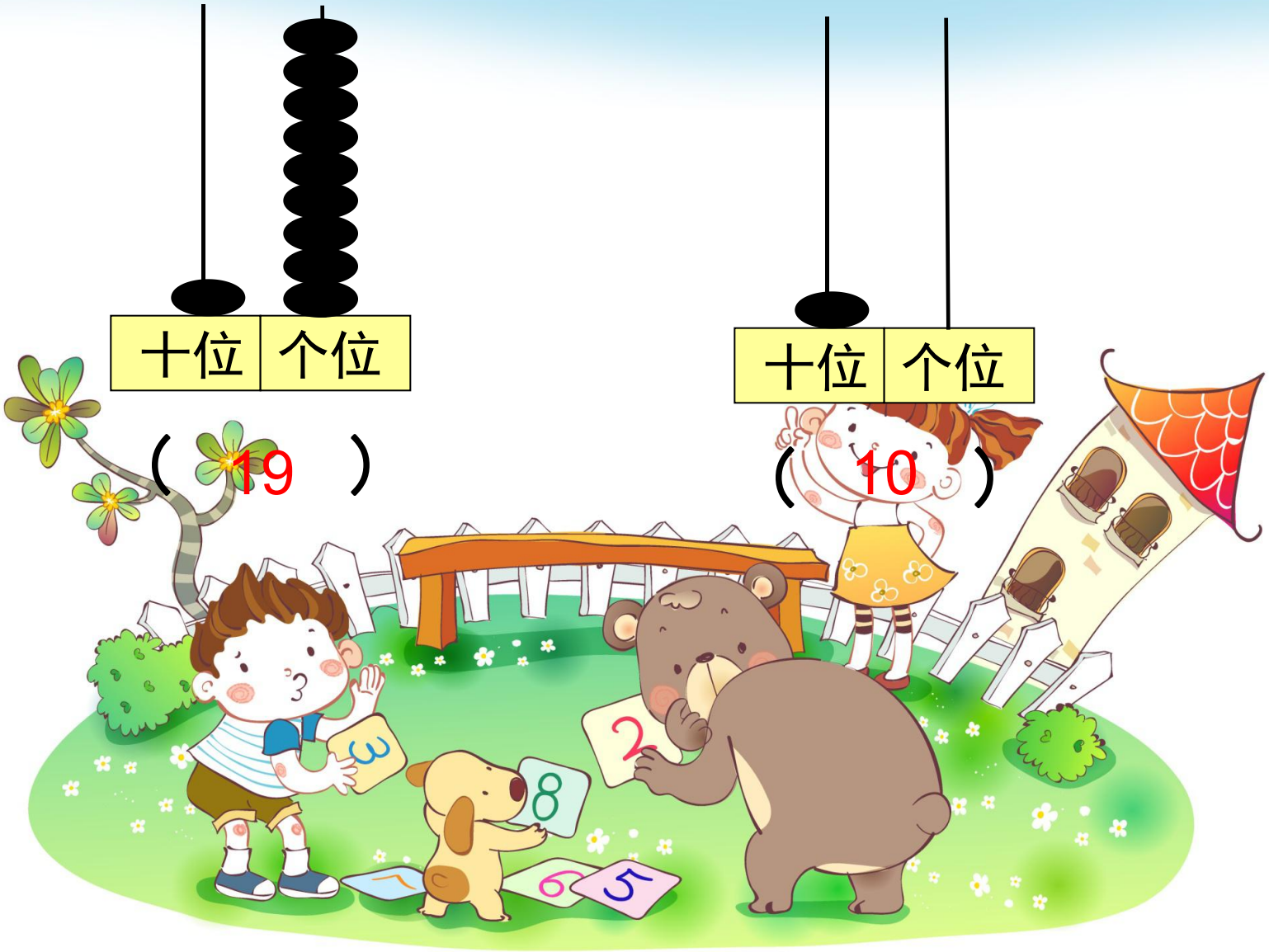
十位
个位
(19)
十位
个位
(10)

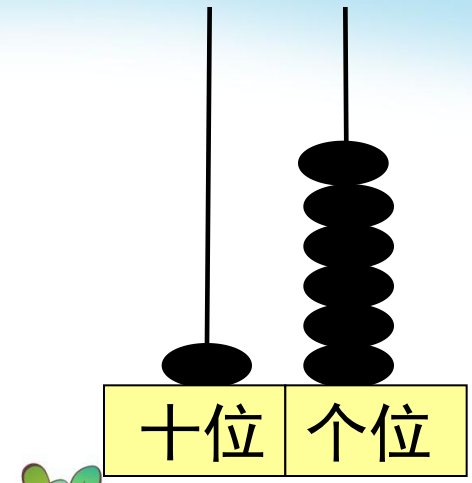

（ 16 ）

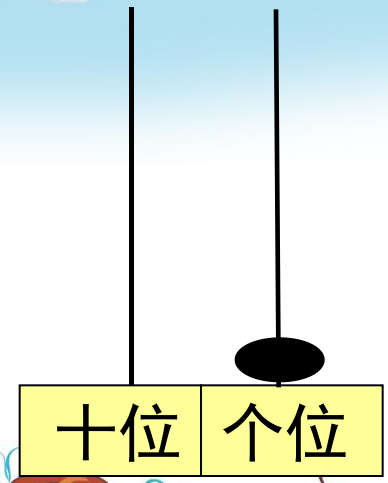

（ 1 ）

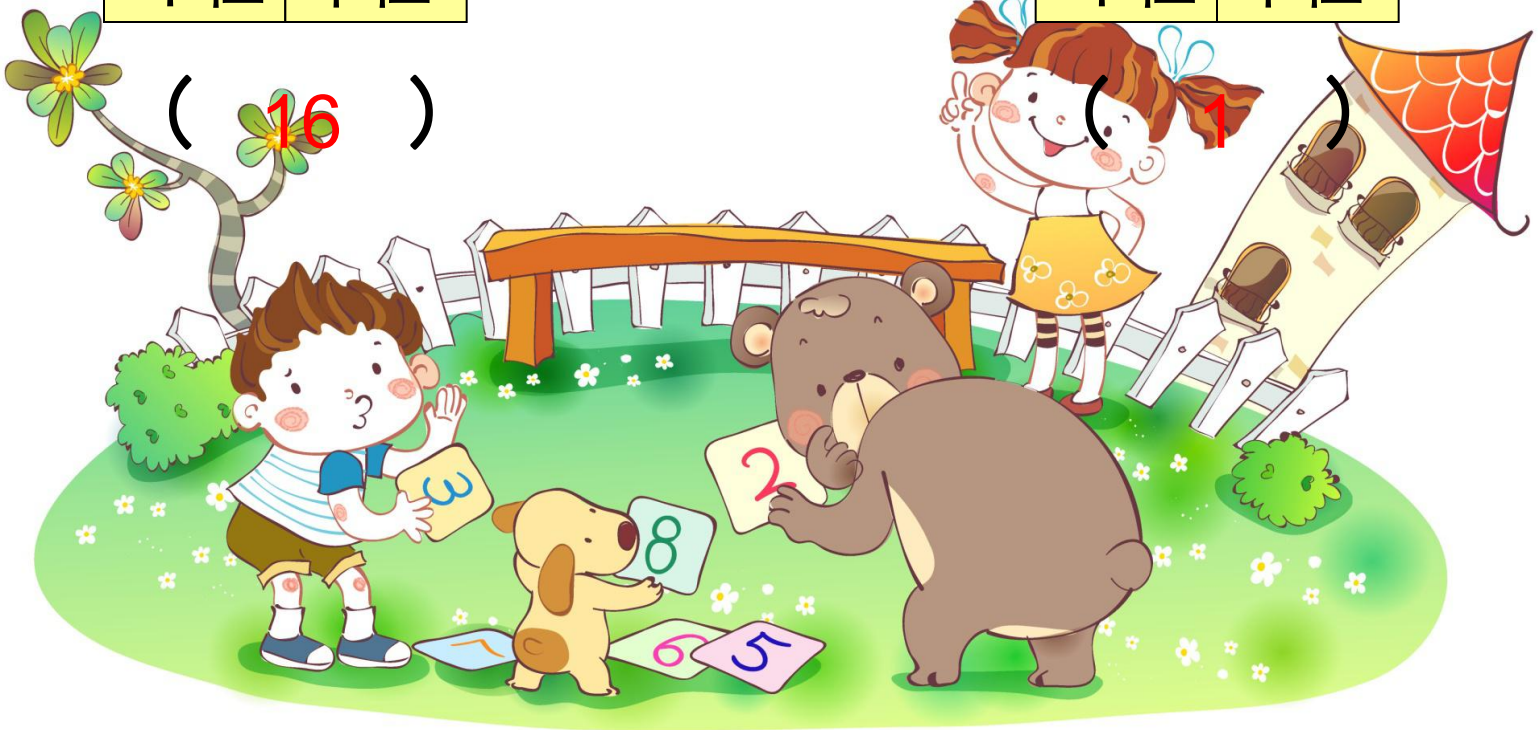

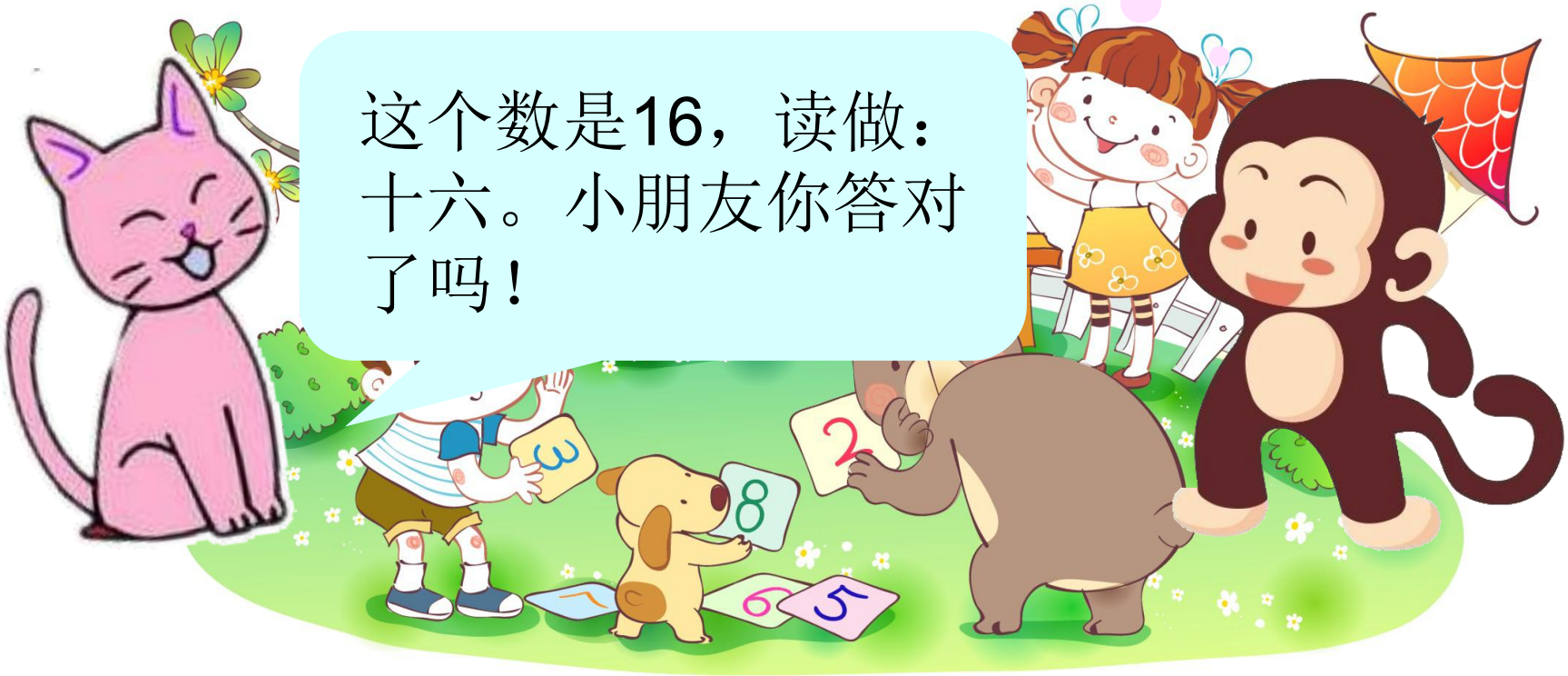

十位上是1，个位上是6，这个数是几？