第 6 单元　11~20各数的认识

第 3 课时　10加几、十几加几及相应的减法

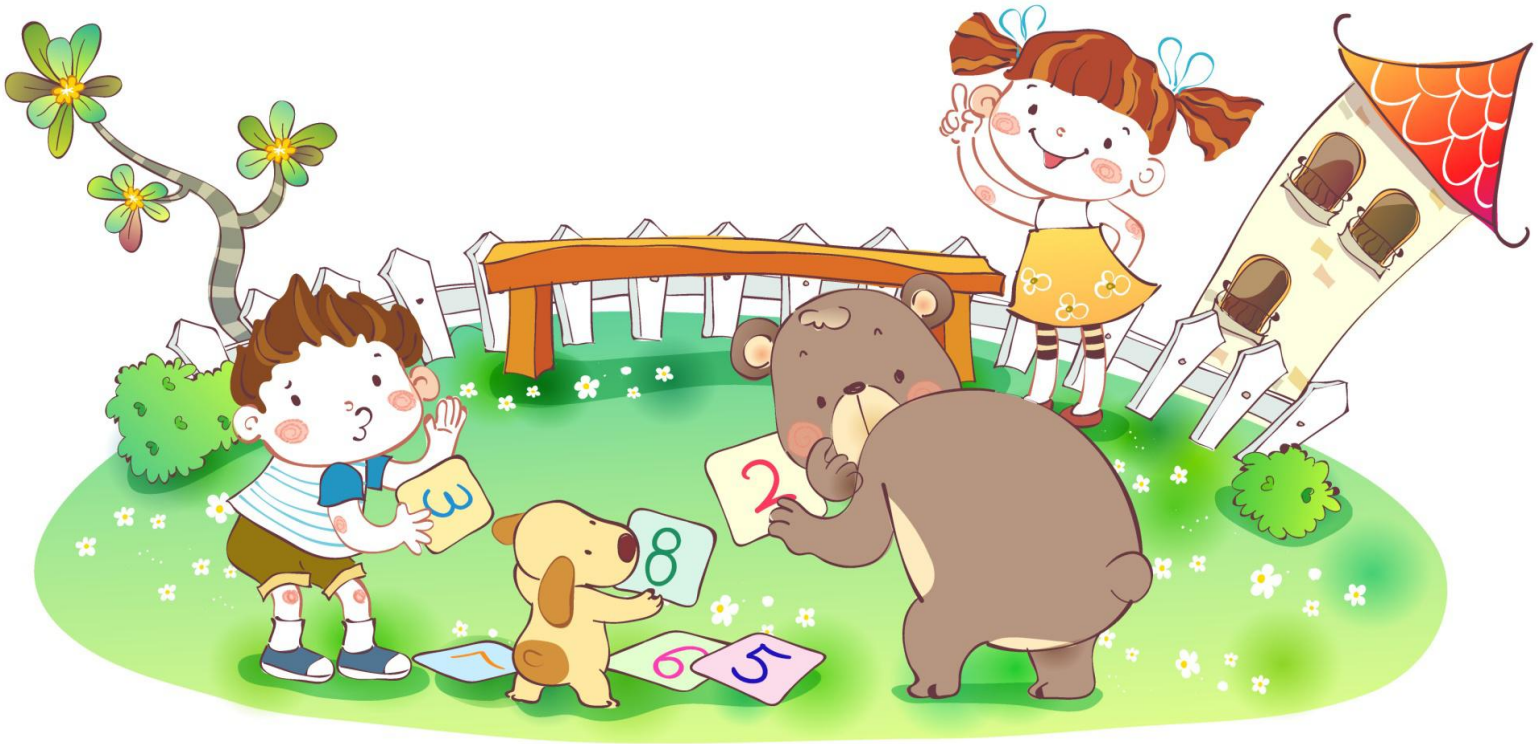

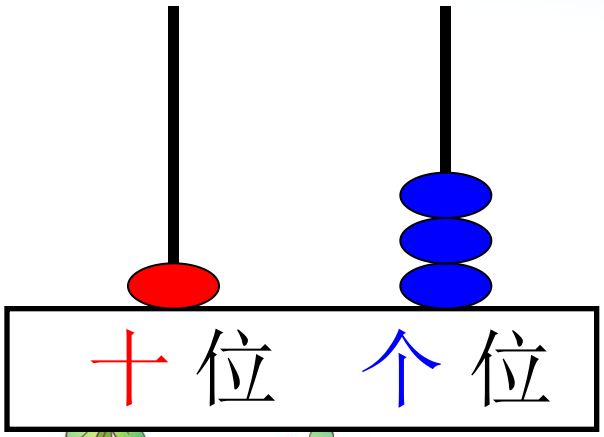

(1 3)

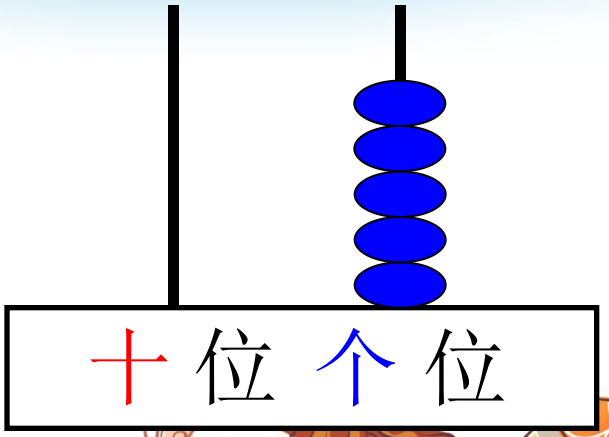

(5)

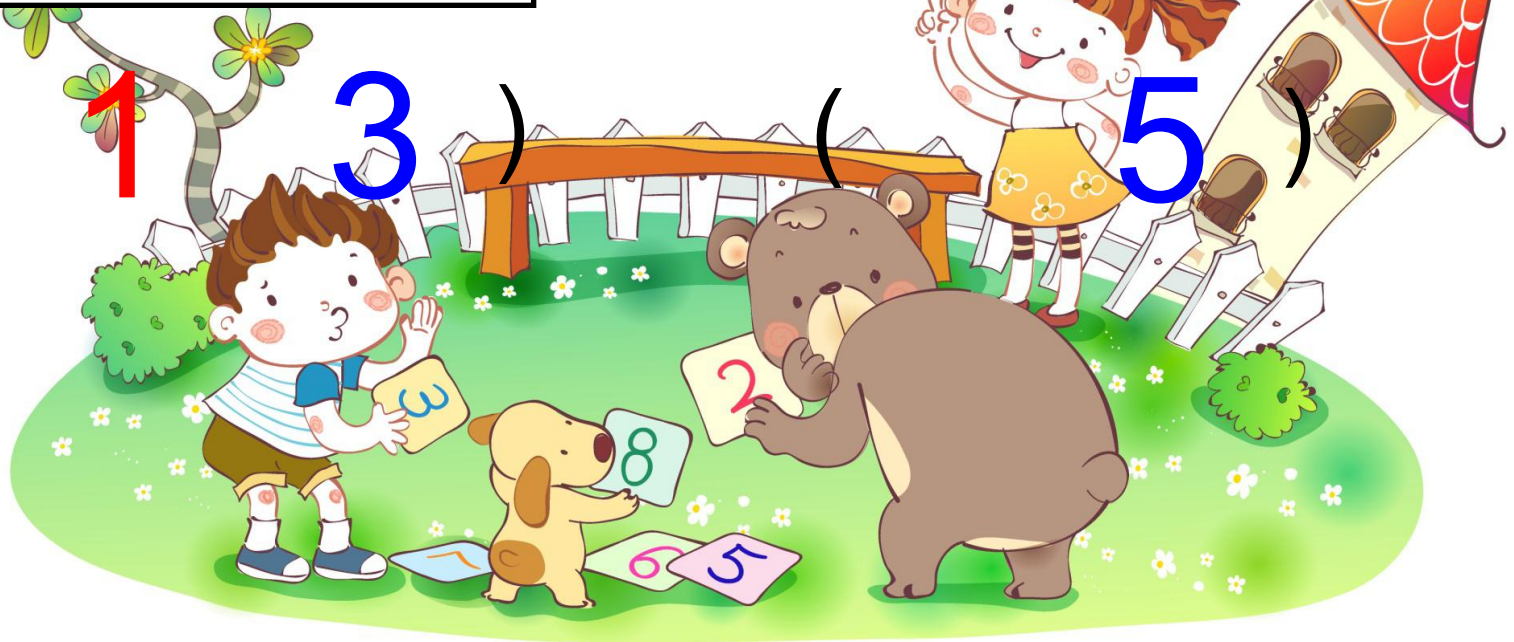

1个十和3个一合起来是（ 13 ）。

14里面有（ 1 ）个十和（ 4 ）个一。

1个十和（ 8 ）个一合起来是18。

20里面有（ 2 ）个十。

个位是2，十位是1，它是（ 12 ）。

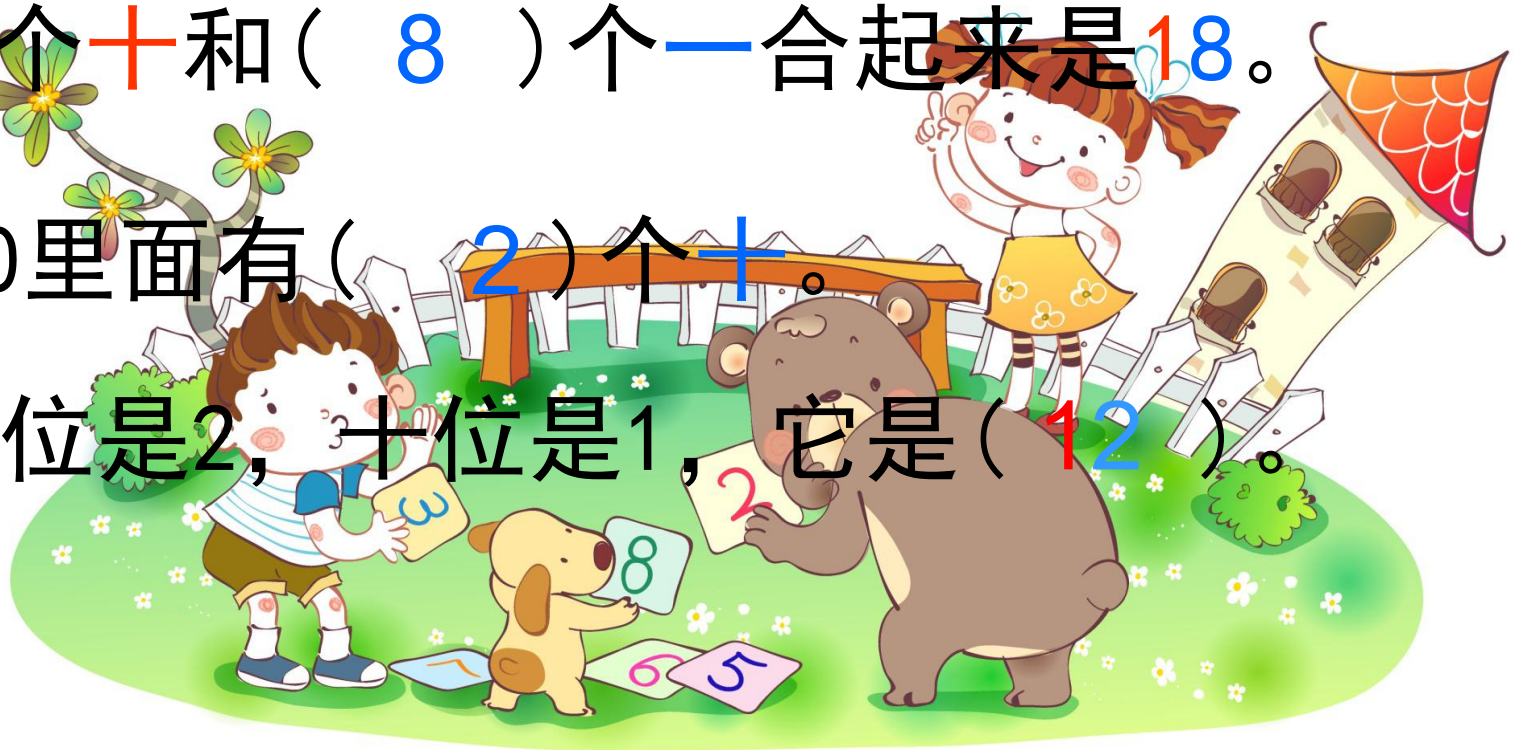

看图列式。

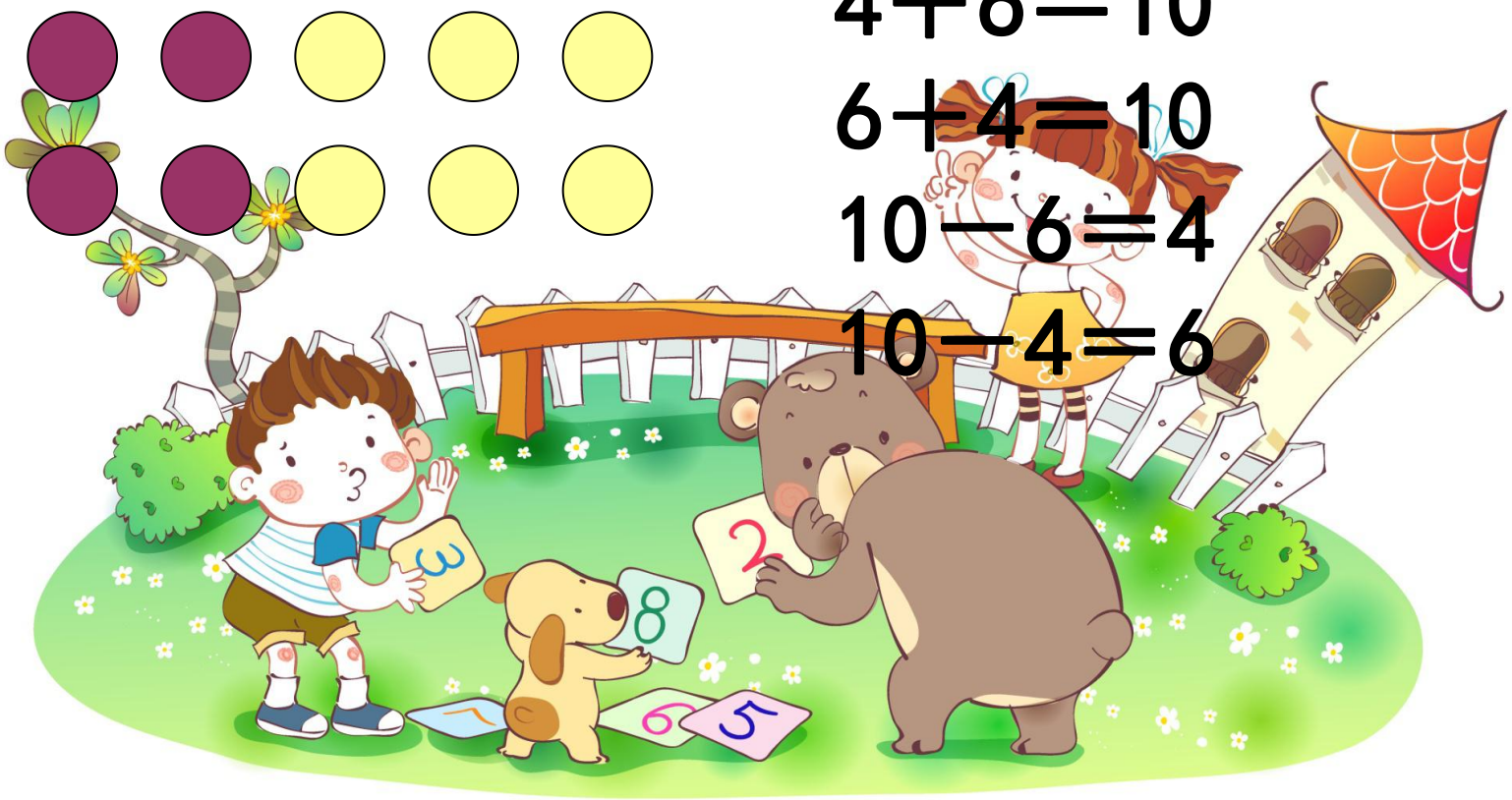

4＋6＝10

6＋4＝10

10－6＝4

10－4＝6

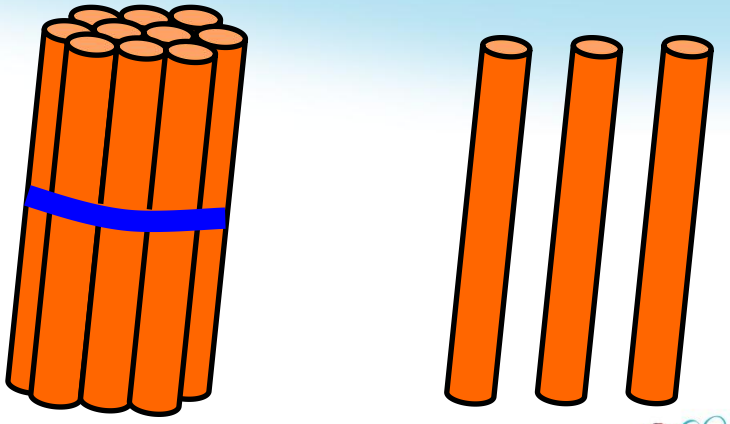

10＋3＝13　13－3＝10

3＋10＝13　13－10＝3

你有什么发现？

10+1=11　10+3=13　10+5=15

10+9=19　10+6=16　10+4=14

10+7=17　10+8=18　10+2=12

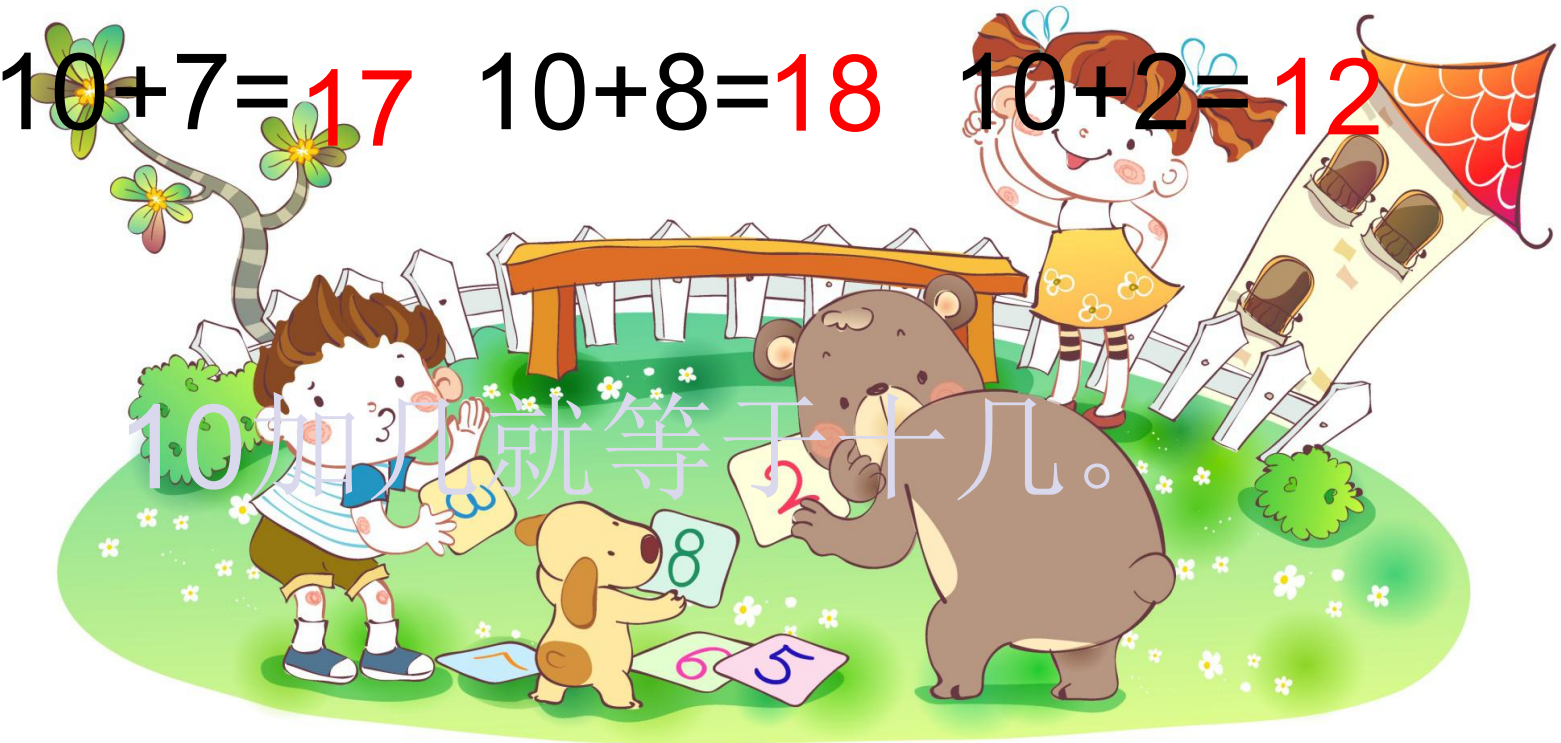

10加几就等于十几。

你有什么发现？

1+10=11　9+10=19　6+10=16

2+10=12　7+10=17　3+10=13

4+10=14　8+10=18　5+10=15

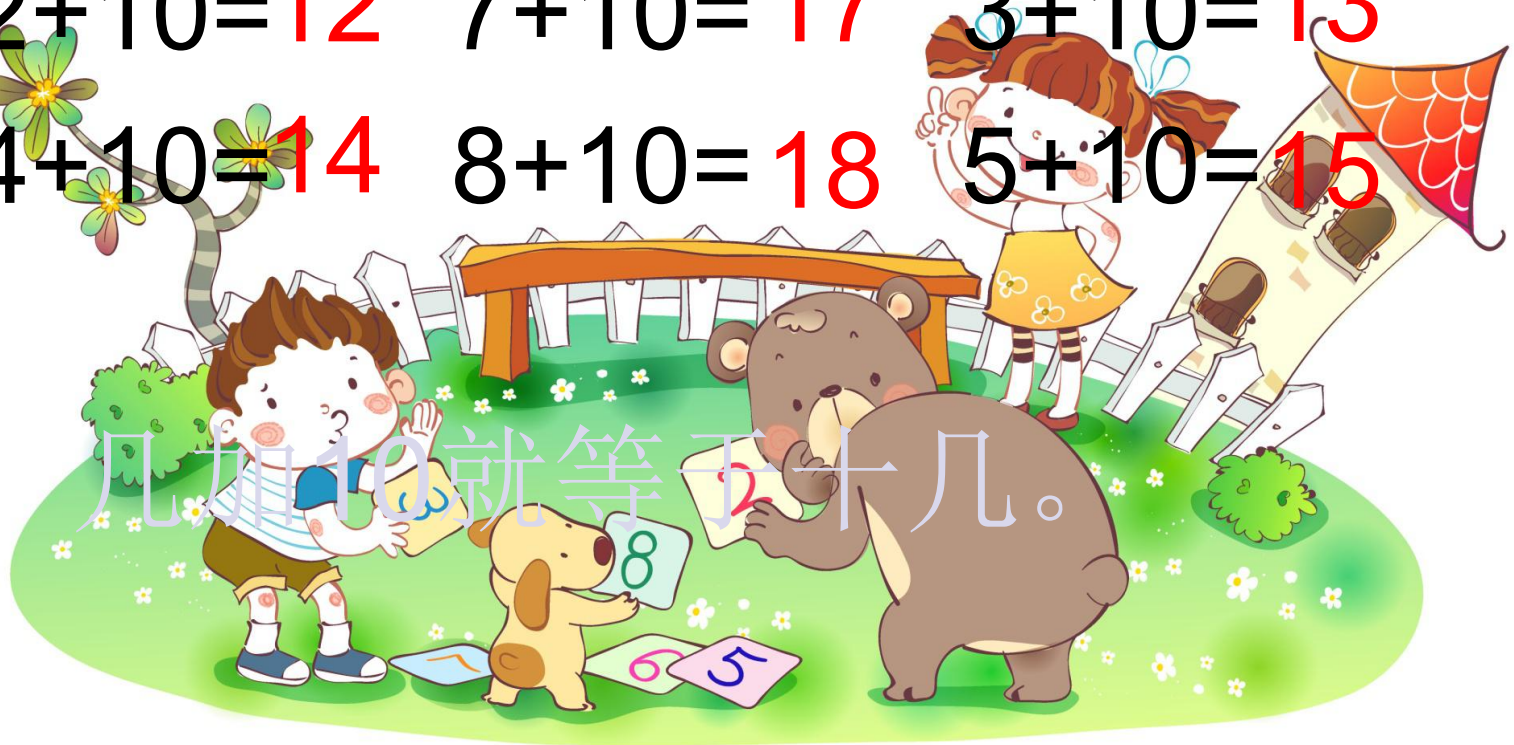

几加10就等于十几。

你有什么发现？

11-10= 1　19-10= 9　12-10= 2

18-10= 8　14-10= 4　16-10= 6

15-10= 5　13-10= 3　17-10= 7

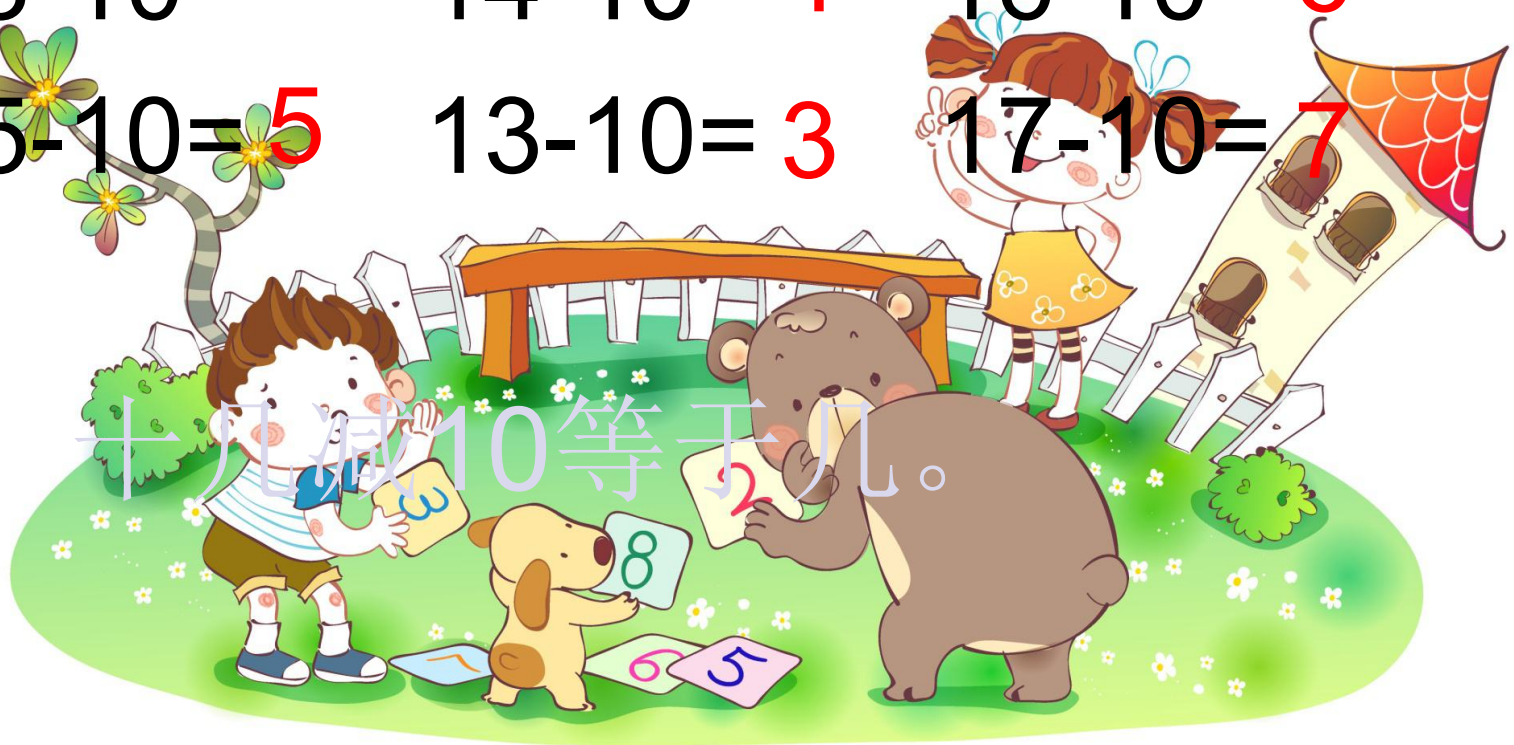

十几减10等于几。

你有什么发现？

11-1=10　19-9=10　14-4=10

15-5=10　13-3=10　16-6=10

18-8=10　17-7=10　12-2=10

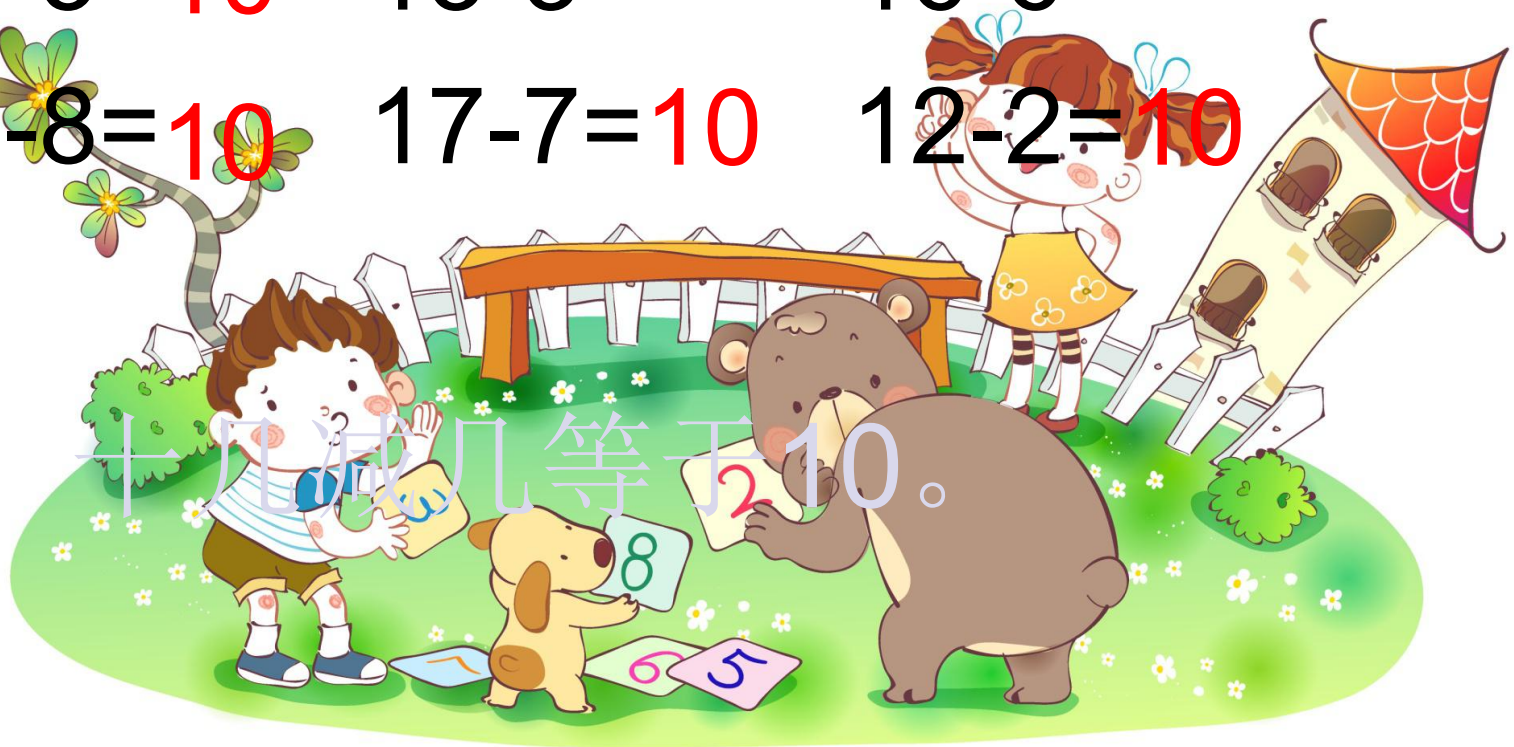

十几减几等于10。

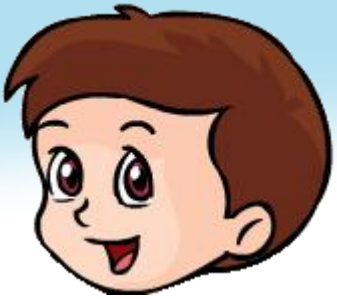

小朋友们，在加法算式和减法算式中，算式的各部分都有自己的名称呢，你知道吗？

11＋2＝13　　13－2＝11

加数　加数　和　　被减数　减数　差

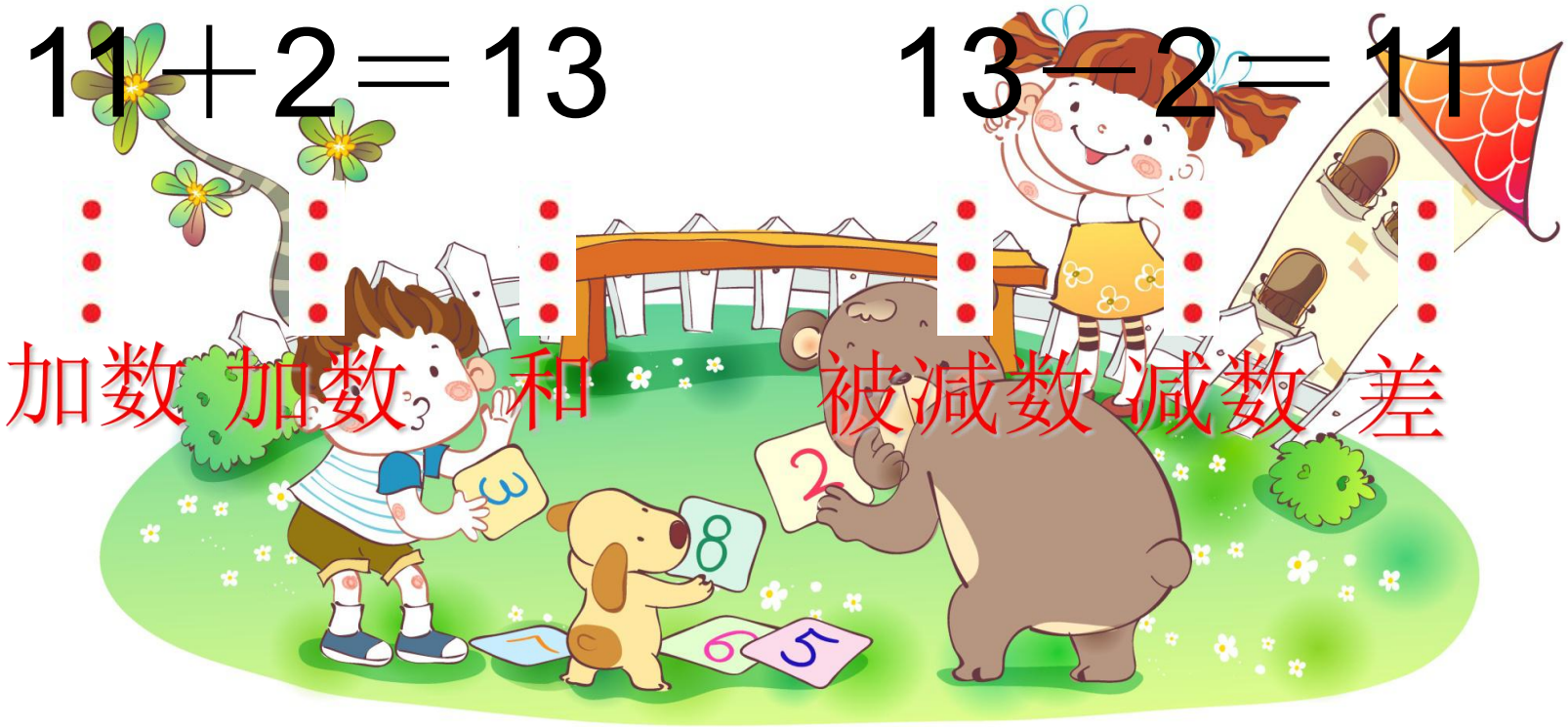

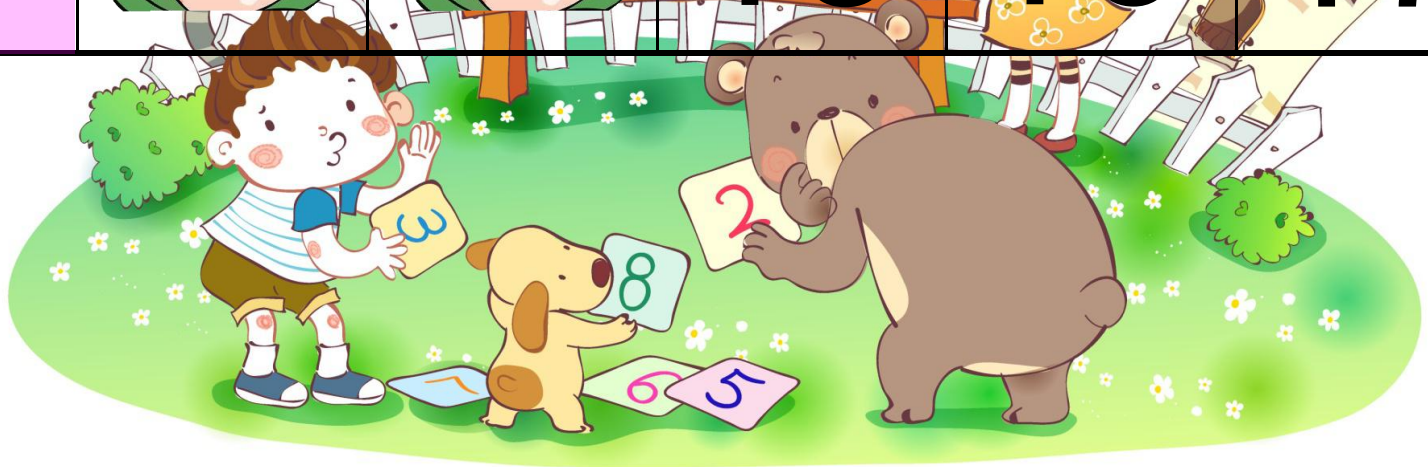

加数	10	1	12		
加数	9	10		6	6
和			15	16	17