第7单元　认识钟表

认 识 钟 表

学习目标

1.认识钟面,能正确区分时针和分针。

2.认识整时,会读钟面上的整时。

3. 会用两种方法表示钟面上的时间。

复习导入

闹钟

猜一猜

小小马儿跑不停，
日日夜夜不休息，
嘀哒嘀哒响不停，
叫我上学早早起。

情景导入

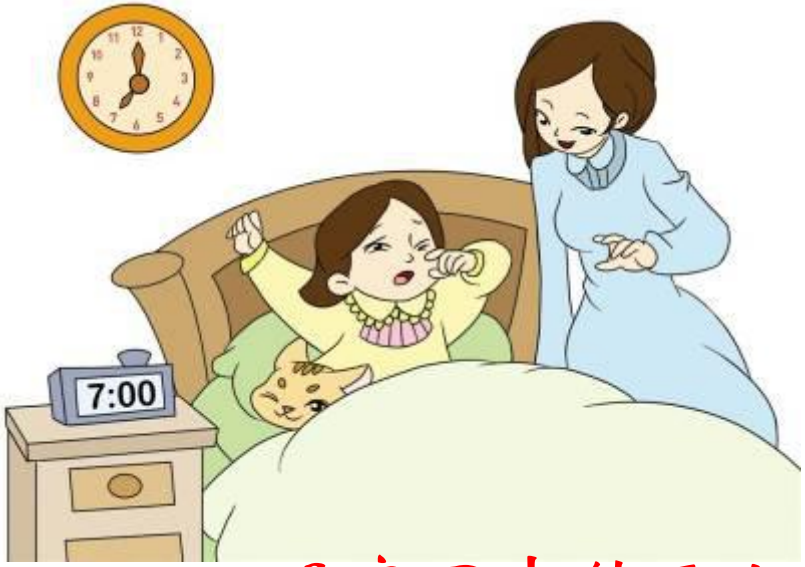

小朋友房间的墙上挂着一面钟,床头柜上有一个电子表。

观察图中钟面上有什么?
图中显示的时间是多少?

探索新知

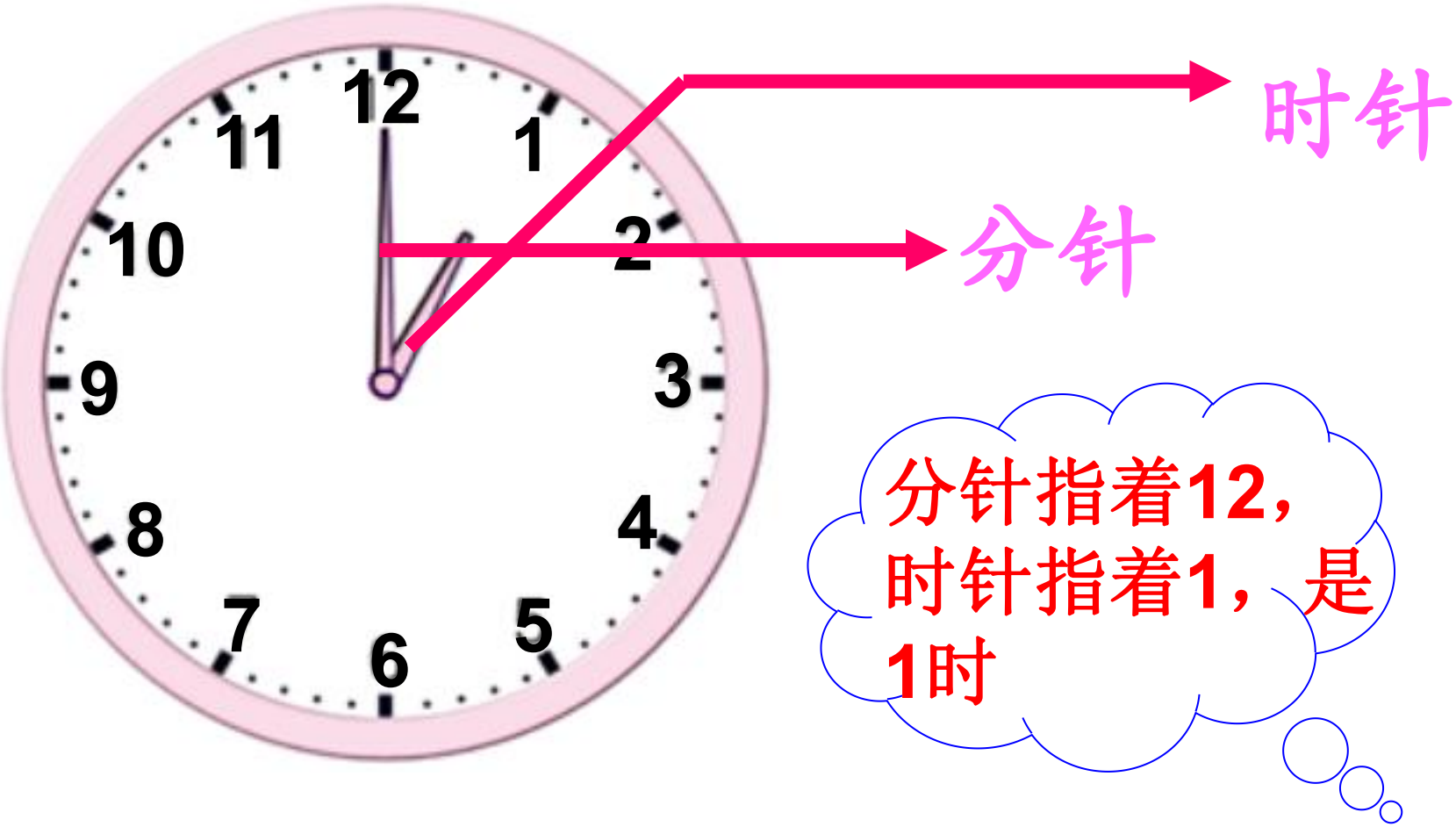

探索新知

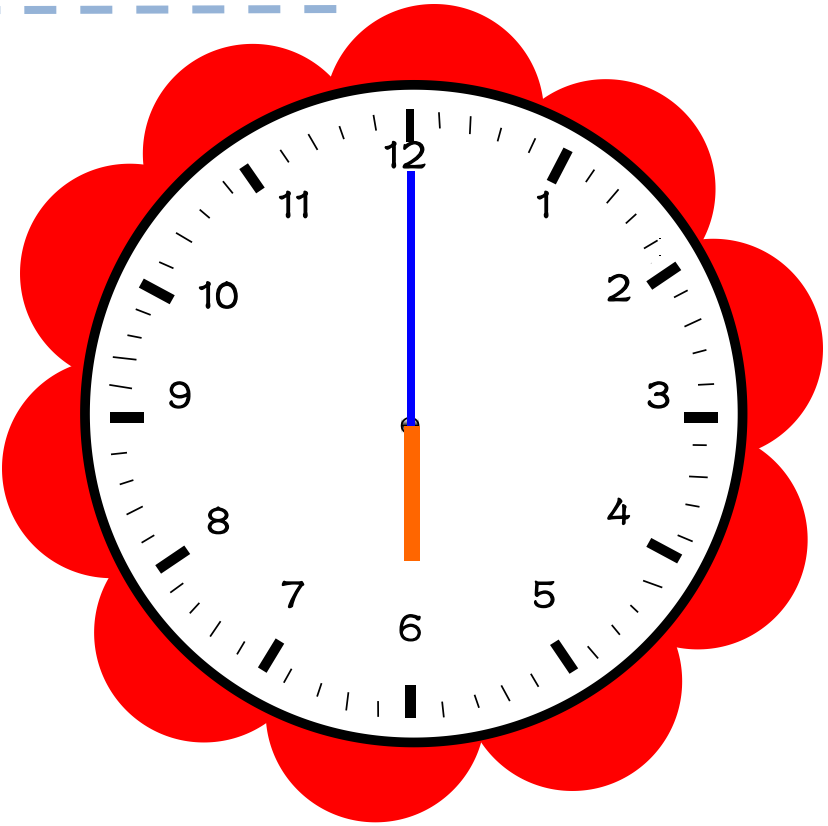

6 :00

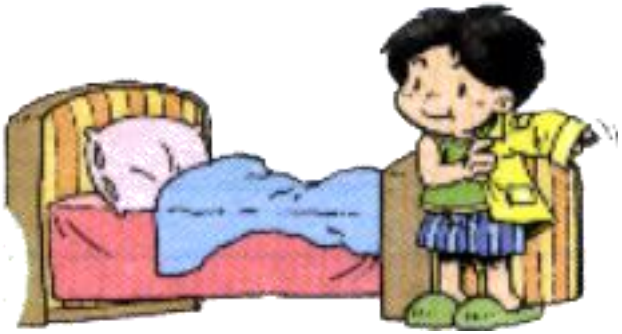

6 时

探索新知

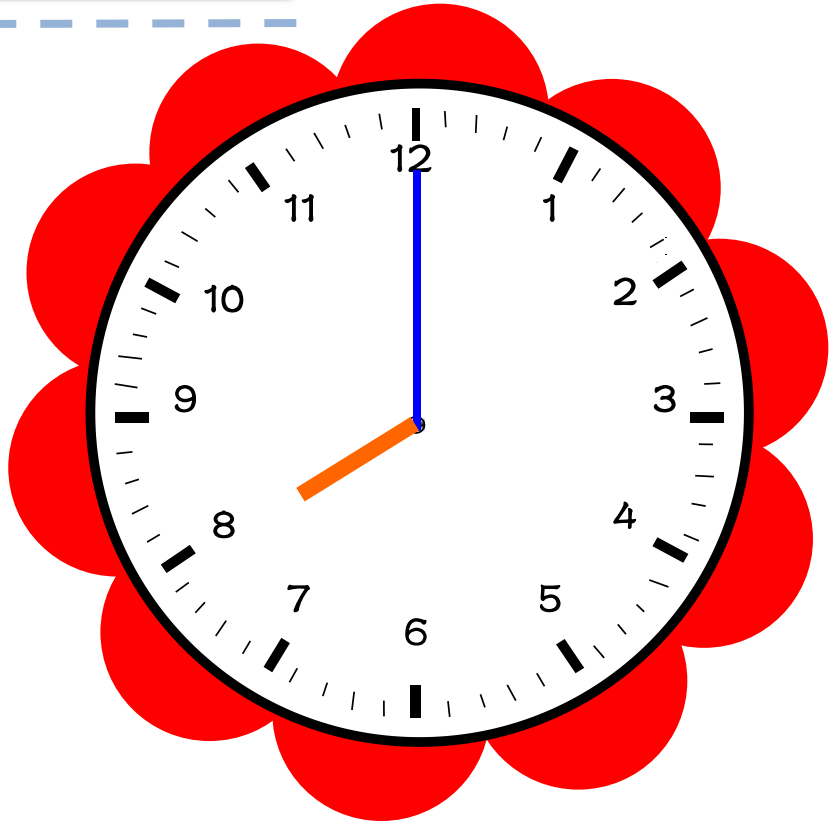

8 :00

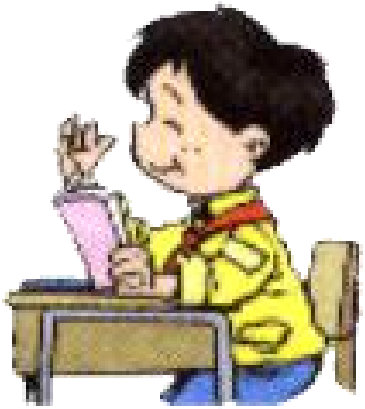

8 时

探索新知

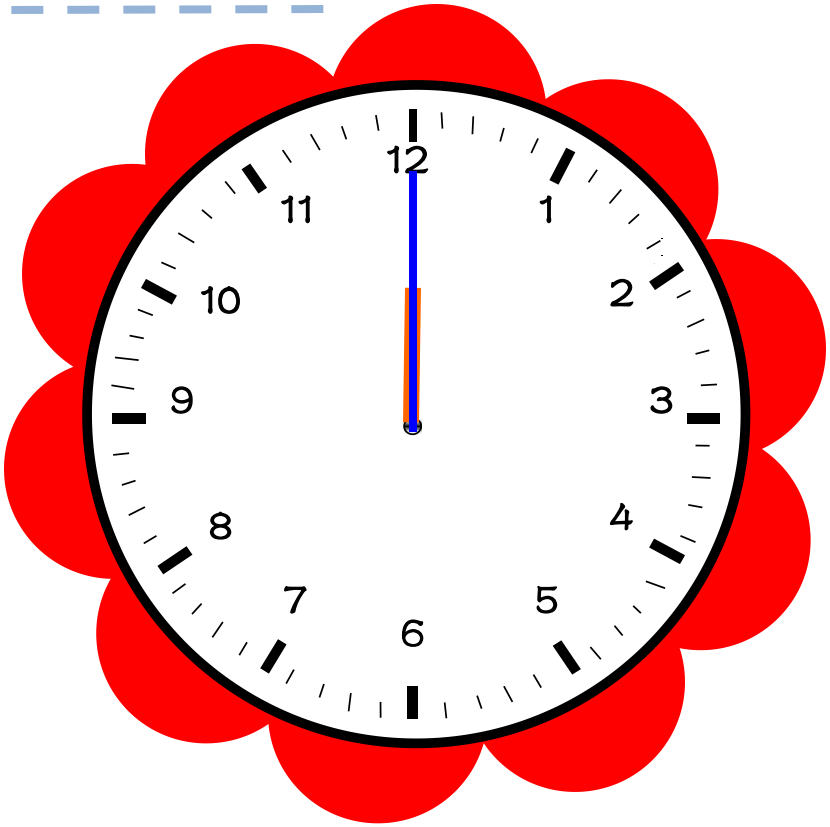

12: 00

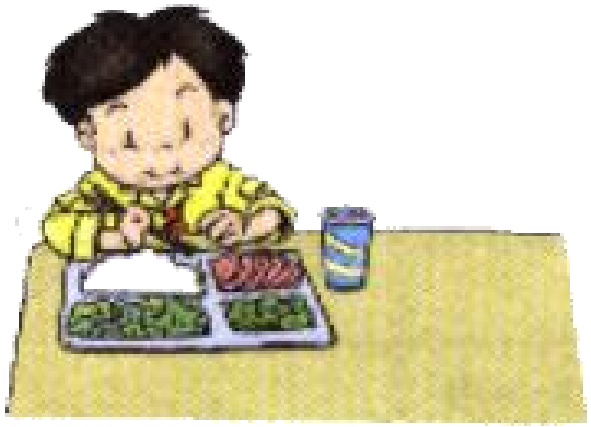

12时

探索新知

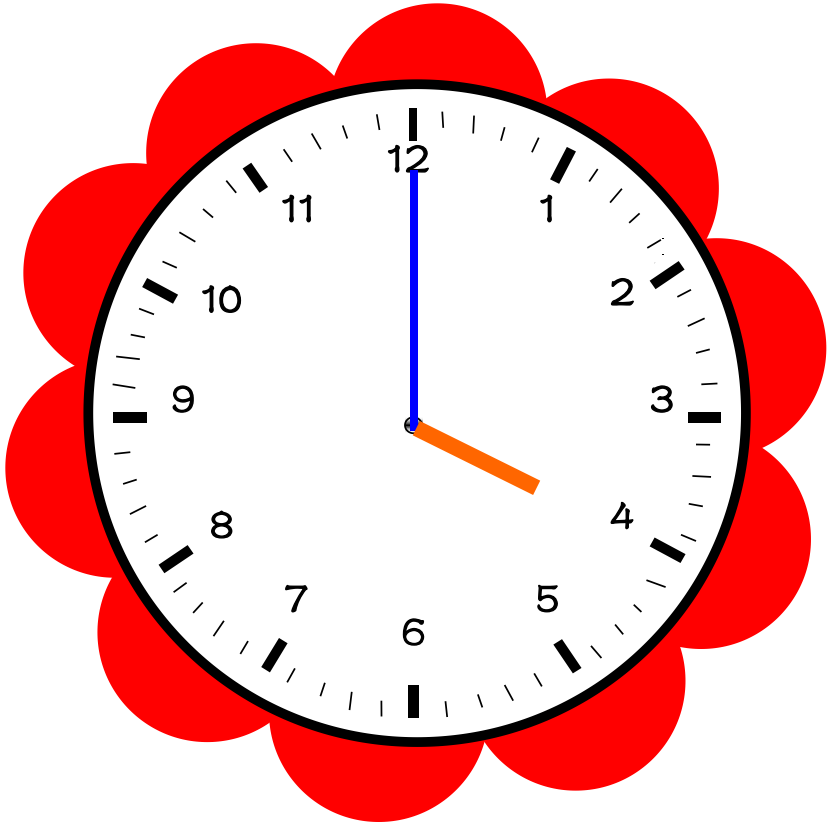

4 :00

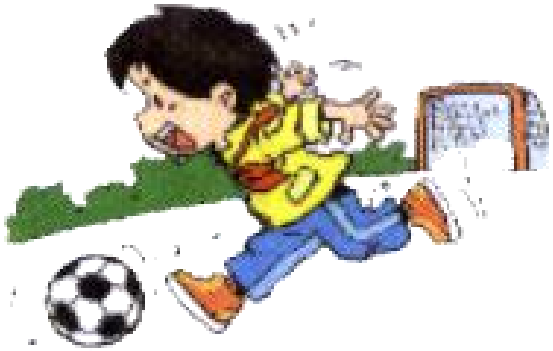

4时

探索新知

1:00

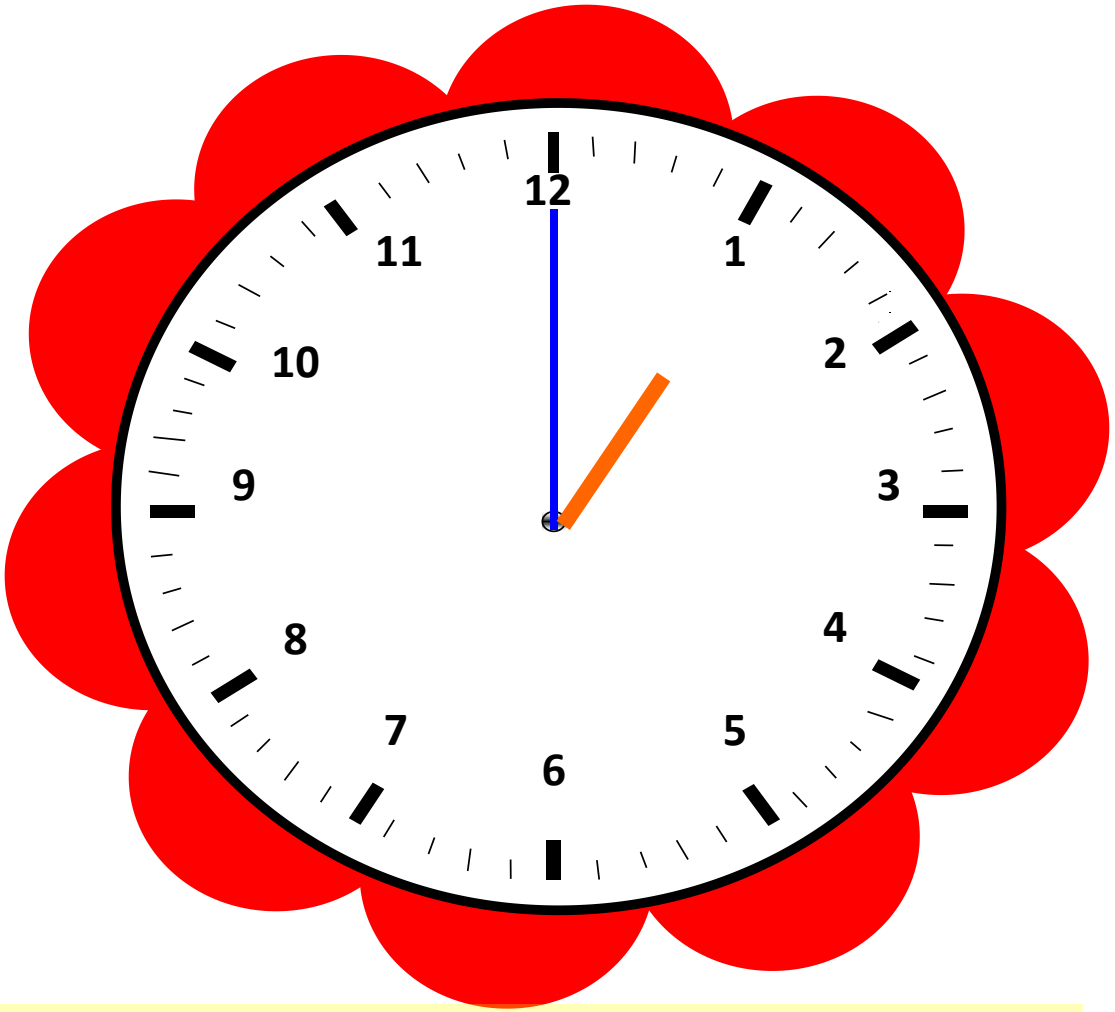

1时

分针指着12，时针指着几，就是几时。

典题精讲

1. 连线。

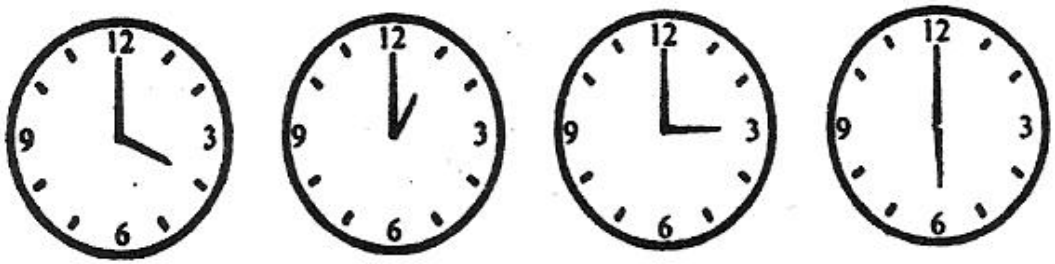

1：00	3：00	6：00	4：00

典题精讲

解题思路：

上面一行是钟表中整时的呈现方式，要弄清楚：分针指着12，时针指着几就是几时。

下面一行是电子表中整时的呈现方式，要弄清楚：两个“0”前是几就是几时。

先读出上面一行钟表的时刻，再找出下面一行对应的时刻连线。

典题精讲

正确解答：

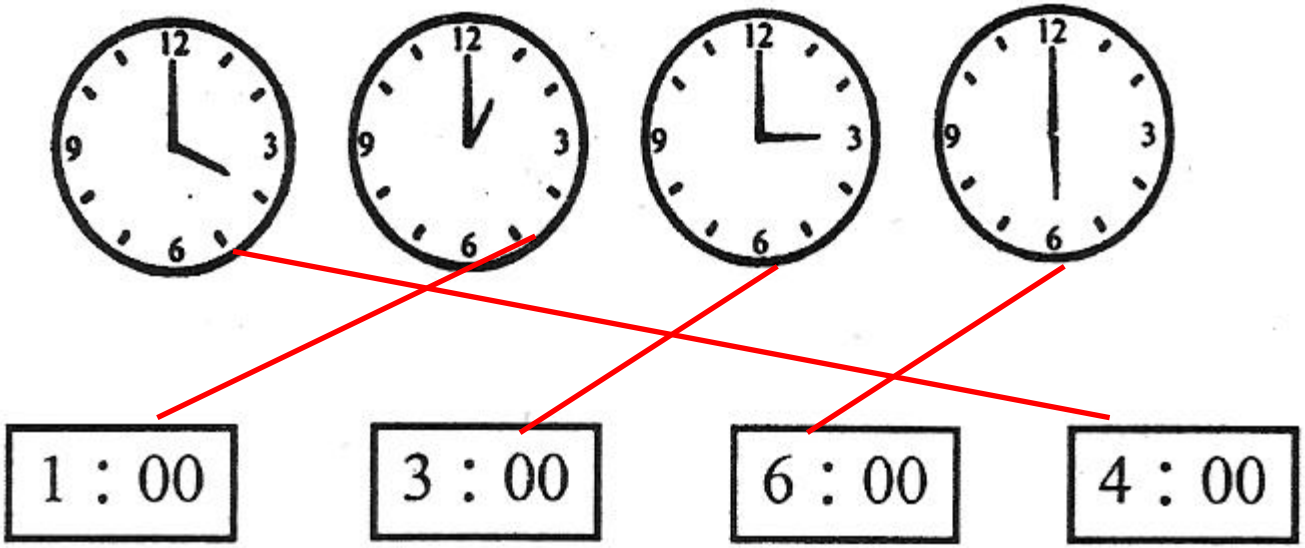

典题精讲

2.

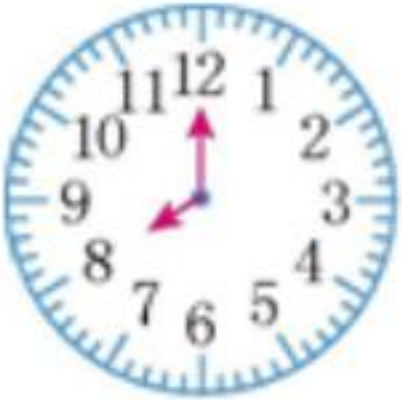

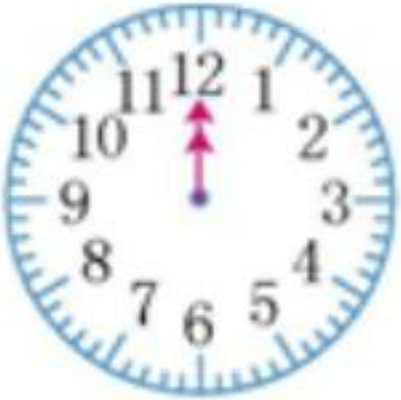

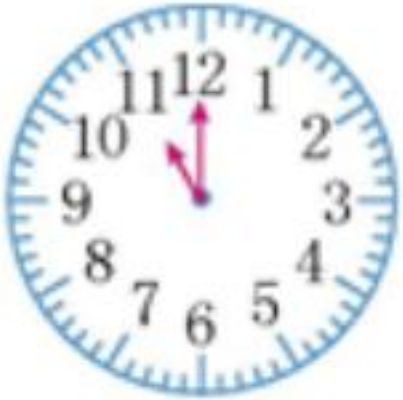

1小时后是几时？

9时　　1时　　12时

典题精讲

解题思路：

写出1小时后是几时的关键是找到现在每个钟面上的时间。

第一个钟面上分针指向12，时针指向8，表示8时，那么1小时后是9时；

第二个钟面上分针指向12，时针指向12，表示12时，那么1小时后是1时；

第三个钟面上分针指向12，时针指向11，表示11时，那么1小时后是12时。

易错提醒

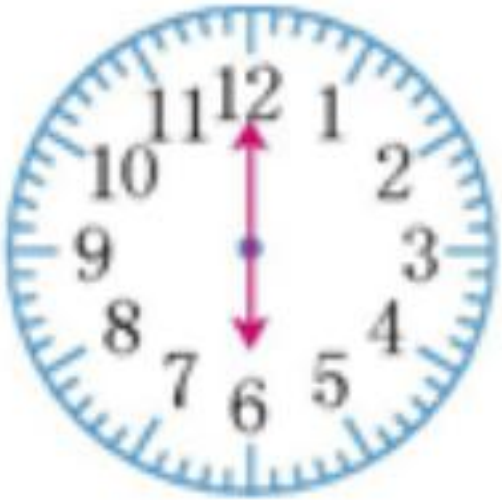

例 写出钟面上的时刻。

12:00

错误解答

6：00

正确解答

易错提醒

错解分析：

较短的针是时针，
较长的针是分针。
分针指着12，时针指着6就是6时。

学以致用

1.

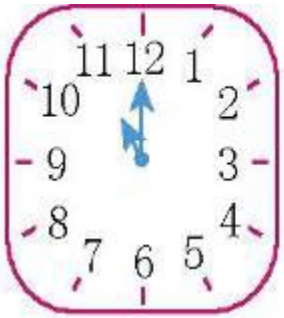

写出钟表面上的时刻。

10 时

10:00

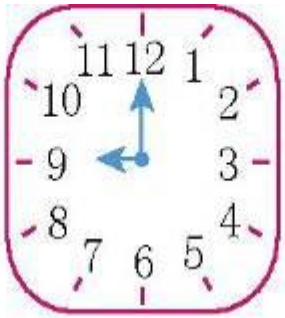

9 时

9:00

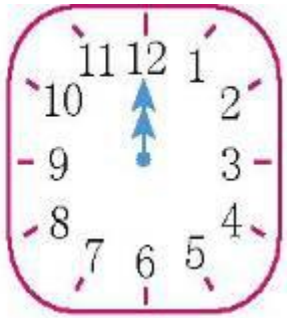

12 时

12:00

学以致用

2. 画时针。

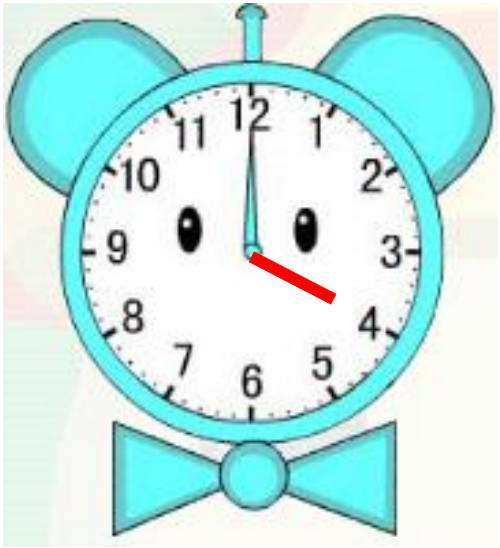

4时

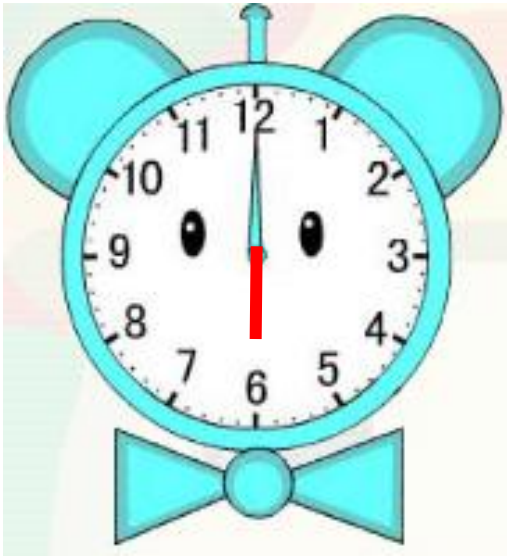

6时

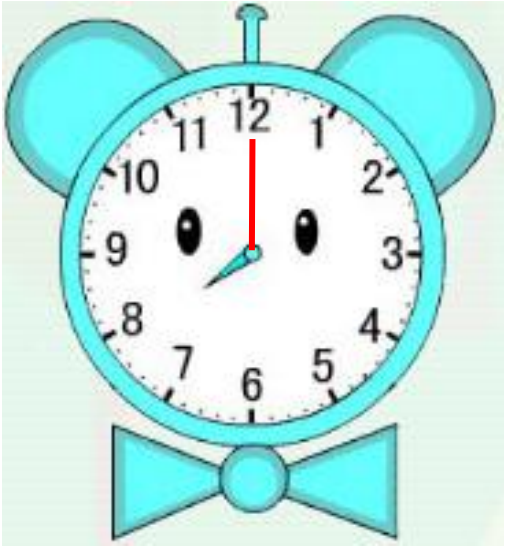

8时

学以致用

3. 在5:00的下面画√。

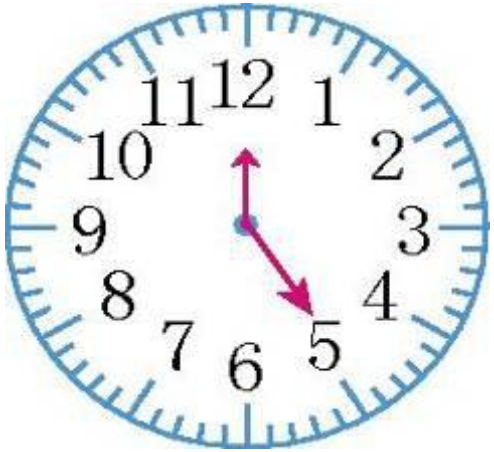

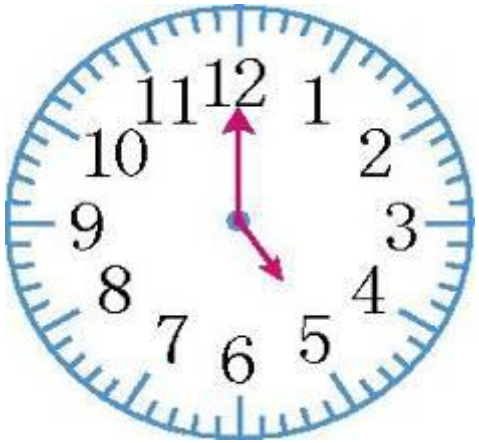

√

学以致用

4、

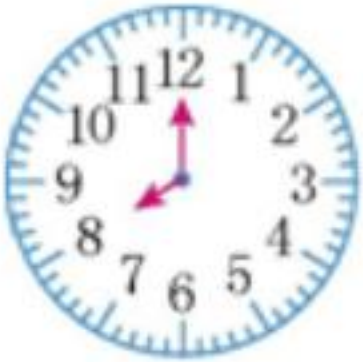

写出下面钟表面1小时后的时刻。

9：00

9时

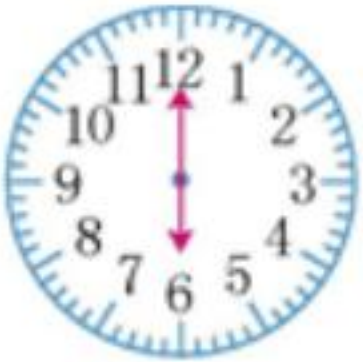

7：00

7时

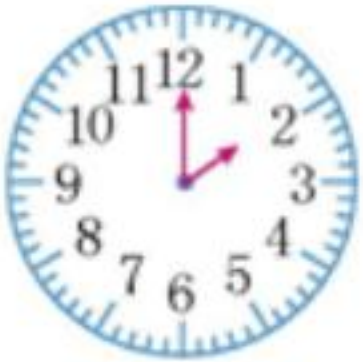

3：00

3时

课堂小结

你学会了哪些知识？

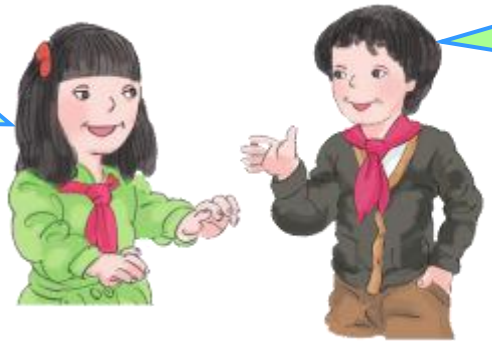

时刻有两种表示方法。

1.钟面上有12个数,长针是分针,短针是时针。

2. 分针指向12时,时针指向几就是几时。

3. 电子表的显示屏上有个“:”,它两边的数字分别表示不同的意义,“:”的右边显示的是“00”时,左边是几就是几时。