第 3 课时　条形统计图(3)

[教材 P_{98} 例 3]

开心一练

一 下面是四年级同学生日情况统计表。

季节	春	夏	秋	冬
人数	85	45	100	60

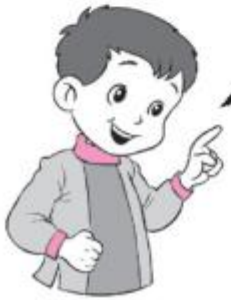

把上面的统计表制成条形图。

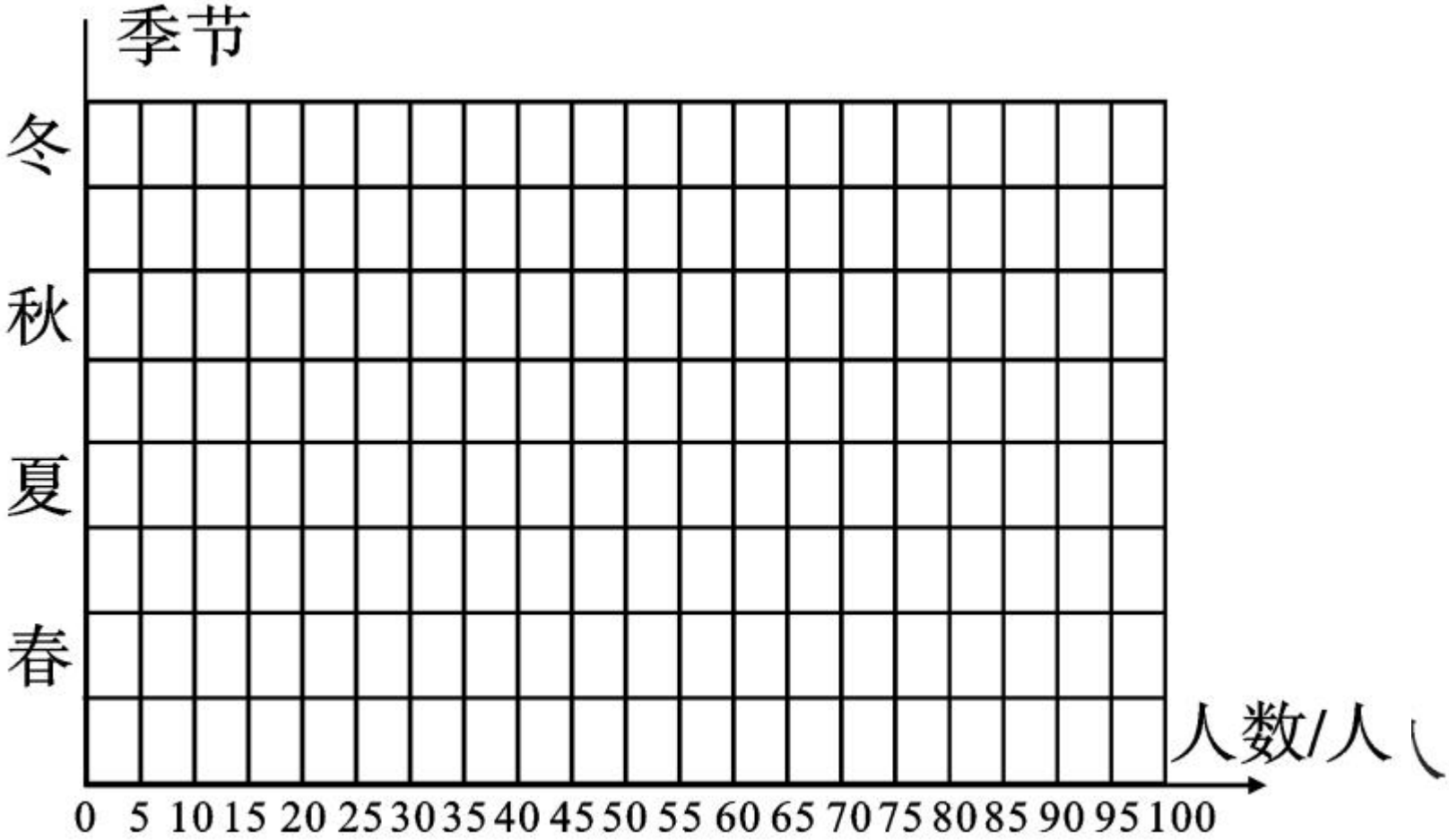
季节
冬
秋
夏
春
人数/人
0 5 10 15 20 25 30 35 40 45 50 55 60 65 70 75 80 85 90 95 100

1. 每格代表(　　)人。

2. (　　)季出生的人数最多,(　　)季出生的人数最少。

3.

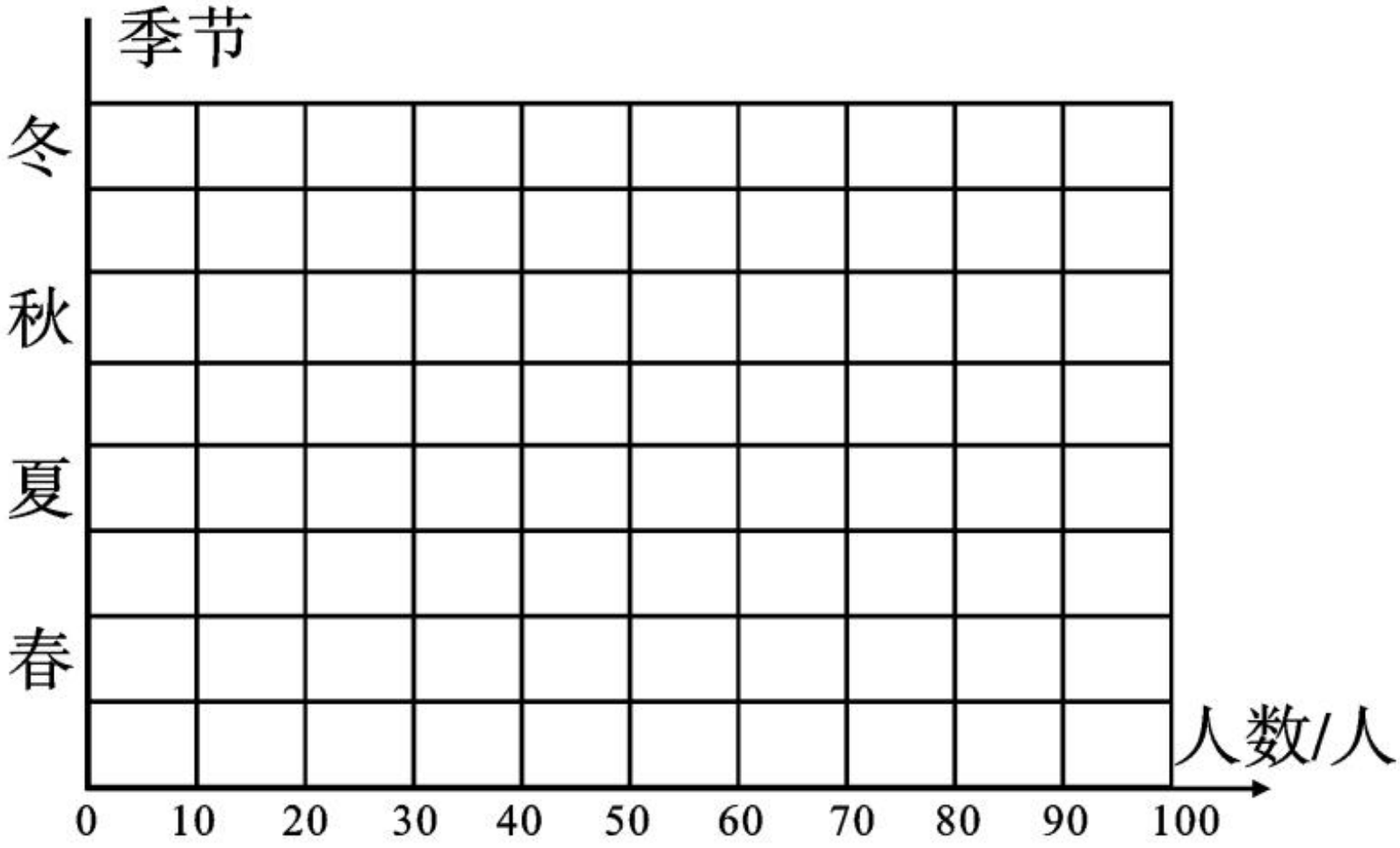

你能在下面的统计图中把上面的数据表示出来吗?

季节
冬
秋
夏
春
人数/人
0
10
20
30
40
50
60
70
80
90
100

4. 如果夏天出生的是 52 人，在哪个图中表示更准确呢？

二 下面是四年级同学们春季植树的情况。

班级	杨树	松树	柳树	总数
四(1)班	50	35	24	109
四(2)班	42	40	36	118
四(3)班	36	44	40	120
四(4)班	25	51	39	115

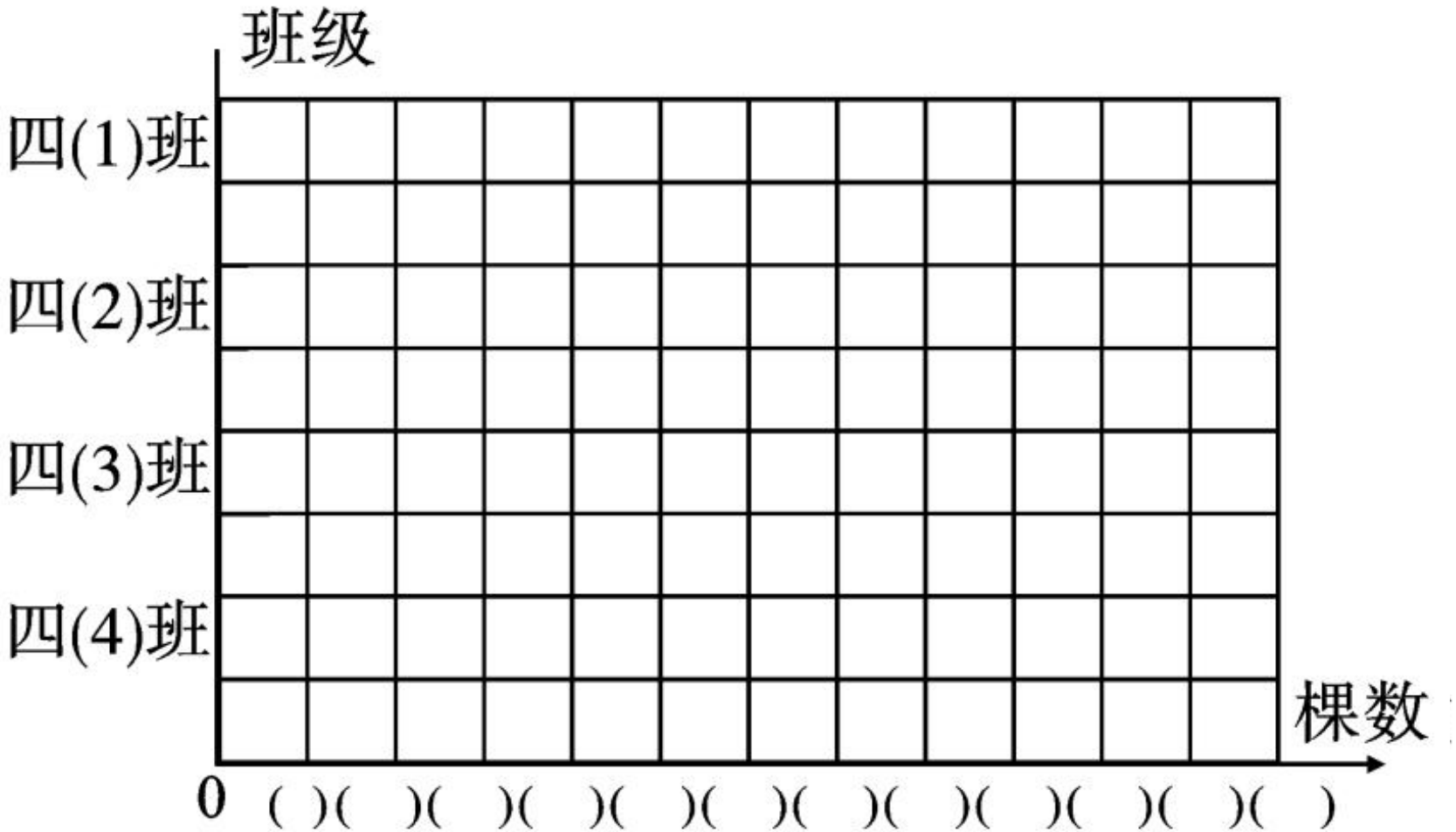

选择一类树苗把各班的植树情况在下图中表示出来。

四年级同学植(　　)统计图

1. 每格代表(　　)棵。

2. (　　)班植(　　)树棵数最多。

3. 对多植树,保护我们的绿色家园你有什么感想?

三 下面是服装批发店一周销售情况统计表。

种类	上衣	裤子	内衣	袜子	帽子
件数	2000	1800	1000	1600	1200

1. 如果用条形统计图来表示上面的数据，1 格代表(　　)件合适。

2. 你能得到什么信息？